مذكرة أرقامي

للمستوى الثالث

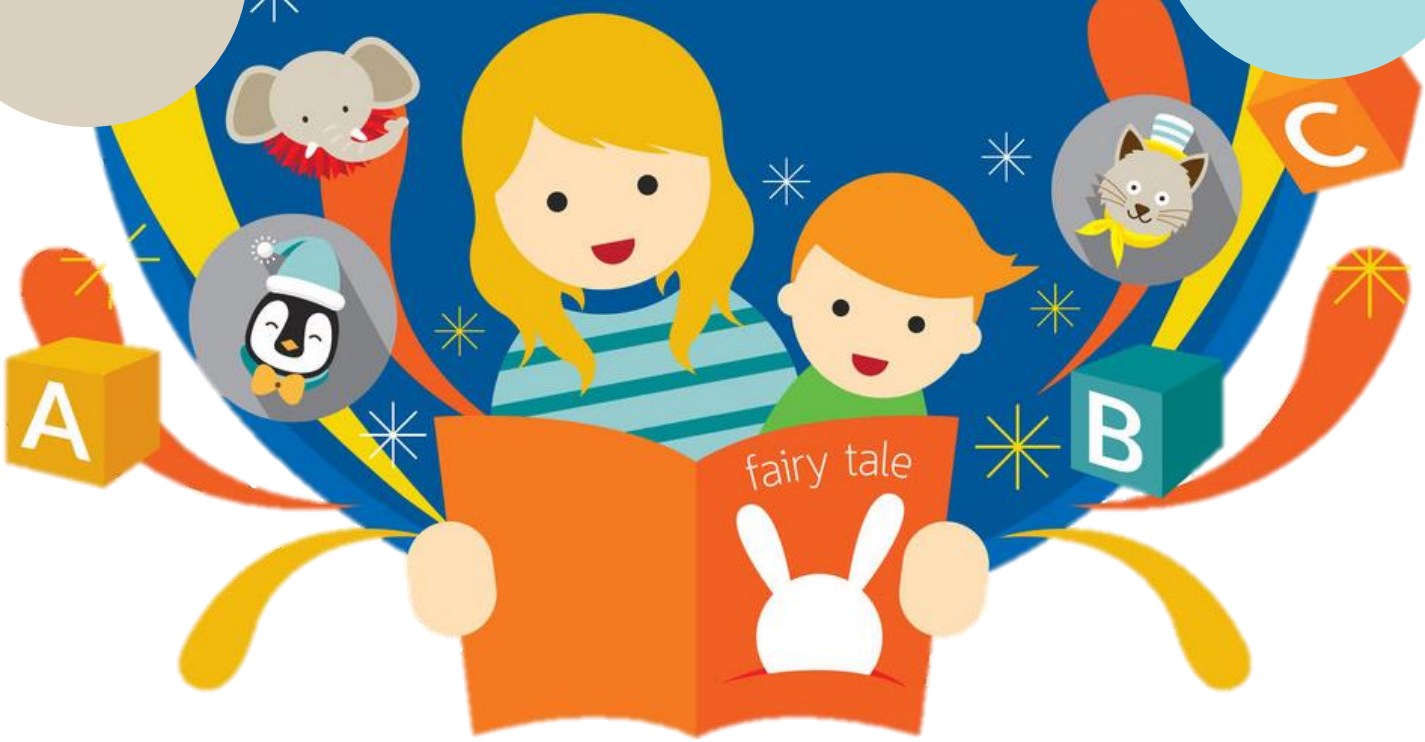

اسم الطفل:.....

اسم الفصل: .....

الأعداد العربية

٤	٣	٢	١
٨	٧	٦	٥
١٢	١١	١٠	٩
١٦	١٥	١٤	١٣
٢٠	١٩	١٨	١٧

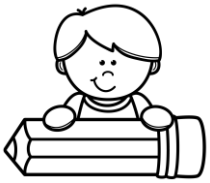

ارسم ولون العدد

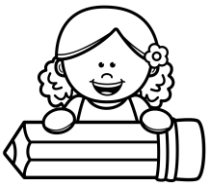

١

أكتب العدد

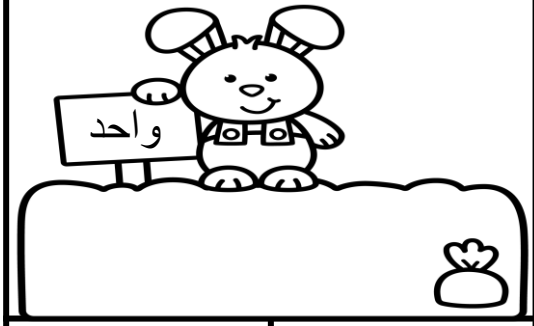	١

١	١	١	١

وصل العدد (١) بما يطابقه

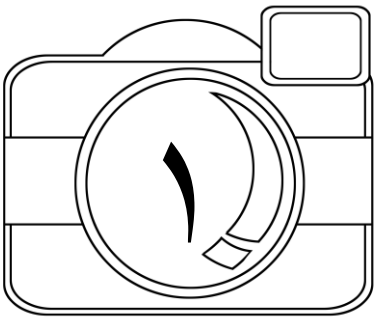

١	٤	١	٢	١

ابحث عن العدد (١) وضع عليه دائرة

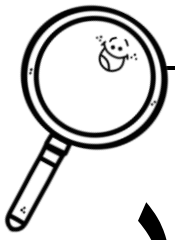

١	٢	١
٣	٦	
١	١	٨

وصل العدد (١) بالمفهوم المناسب

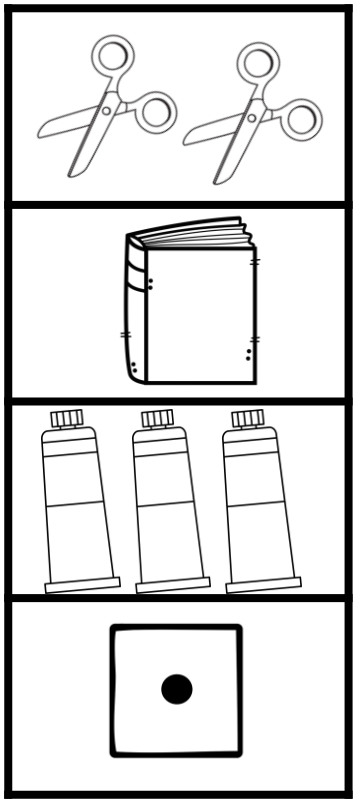

١

ارسم دوائر كما في المثال

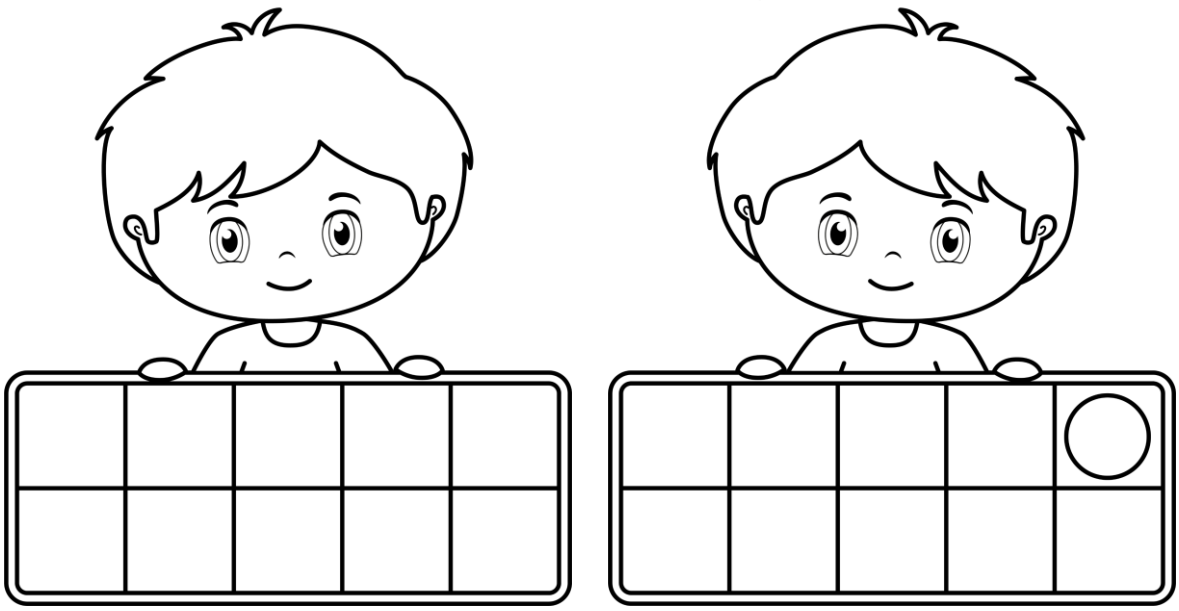

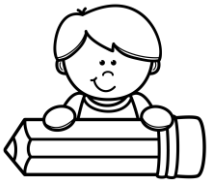

ارسم ولون العدد

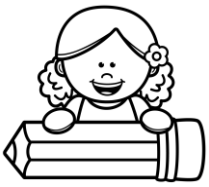

٢

أكتب العدد

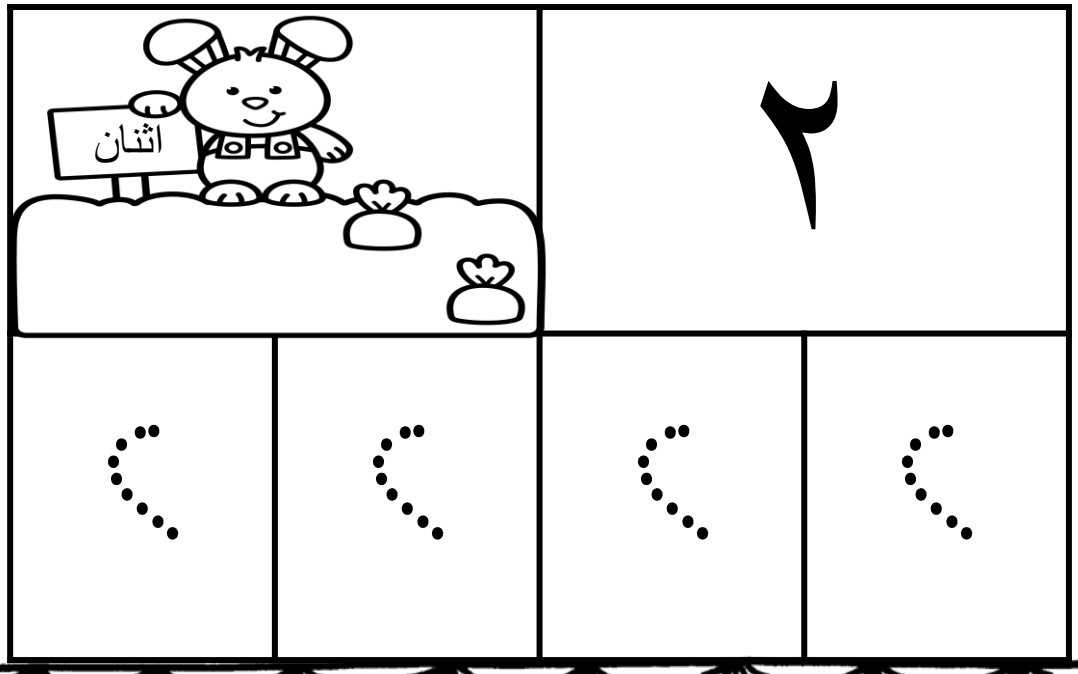

وصل العدد (٢) بما يطابقه

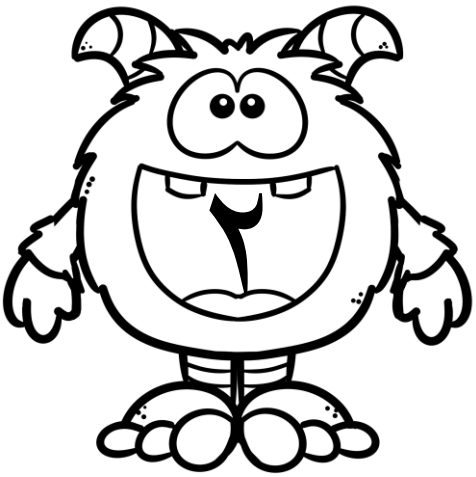

٢ ٤ ١ ٢ ٢

ابحث عن العدد (٢) وضع عليه دائرة

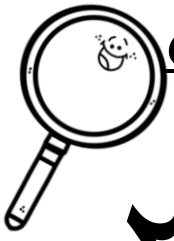

٢ ٢ ٣

٦ ٢

٢ ٤ ٢

وصل العدد (٢) بالمفهوم المناسب

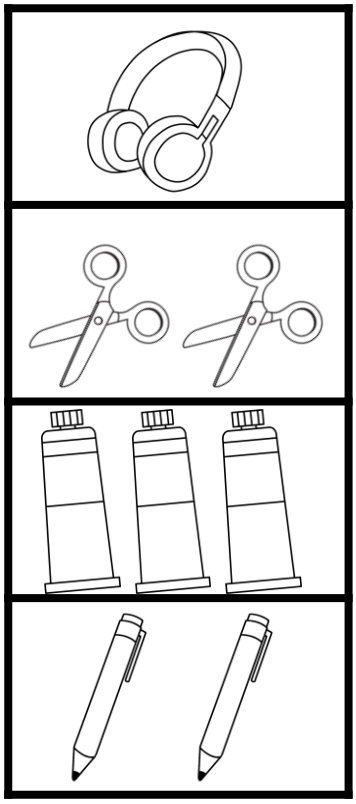

٢

ارسم دوائر كما في المثال

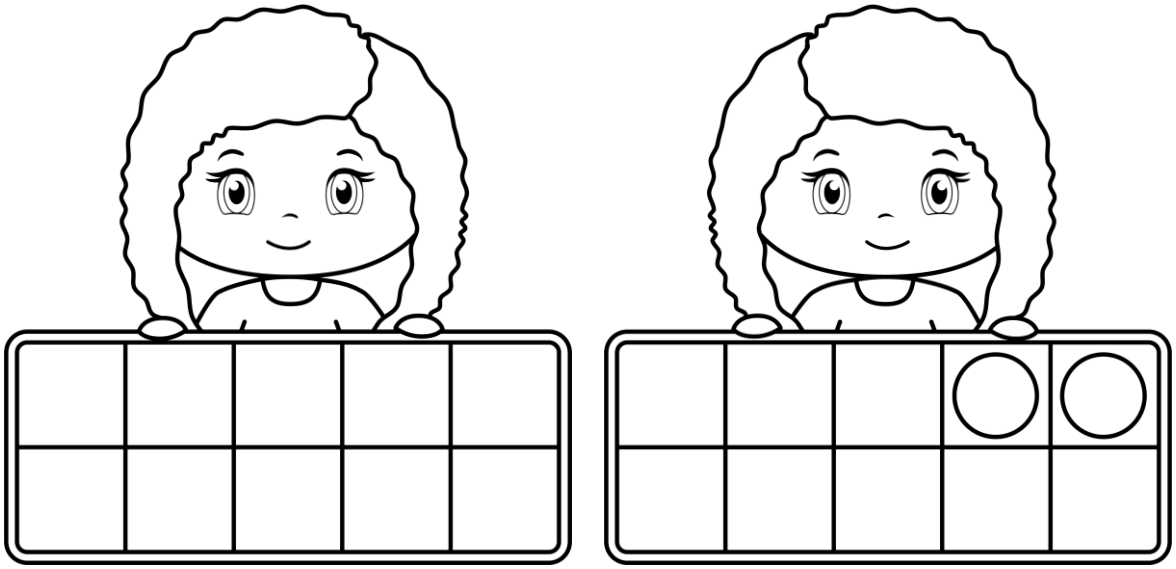

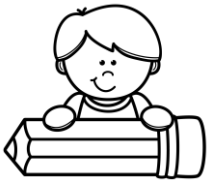

ارسم ولون العدد

٣

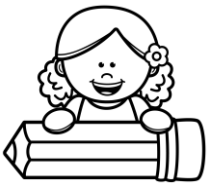

أكتب العدد

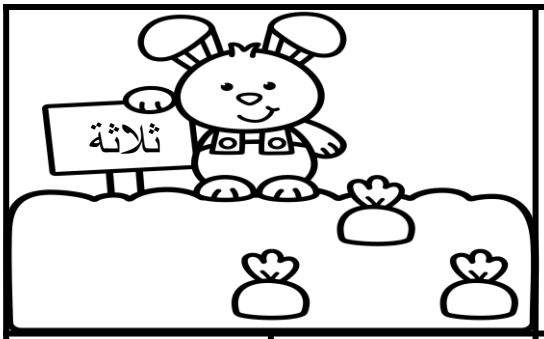	٣

٣	٣	٣	٣

وصل العدد (٣) بما يطابقه

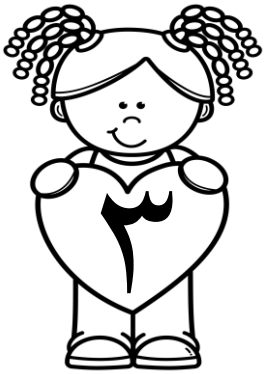

٣ ٤ ٣ ٢ ٣

ابحث عن العدد (٣) وضع عليه دائرة

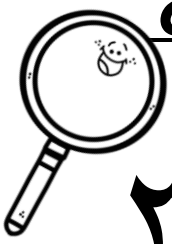

٣ ١ ٣

٢ ٣

٤ ٣ ٥

وصل العدد (٣) بالمفهوم المناسب

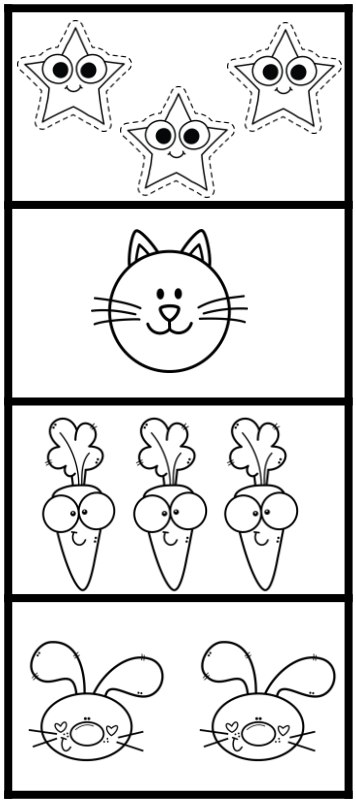

٣

ارسم دوائر كما في المثال

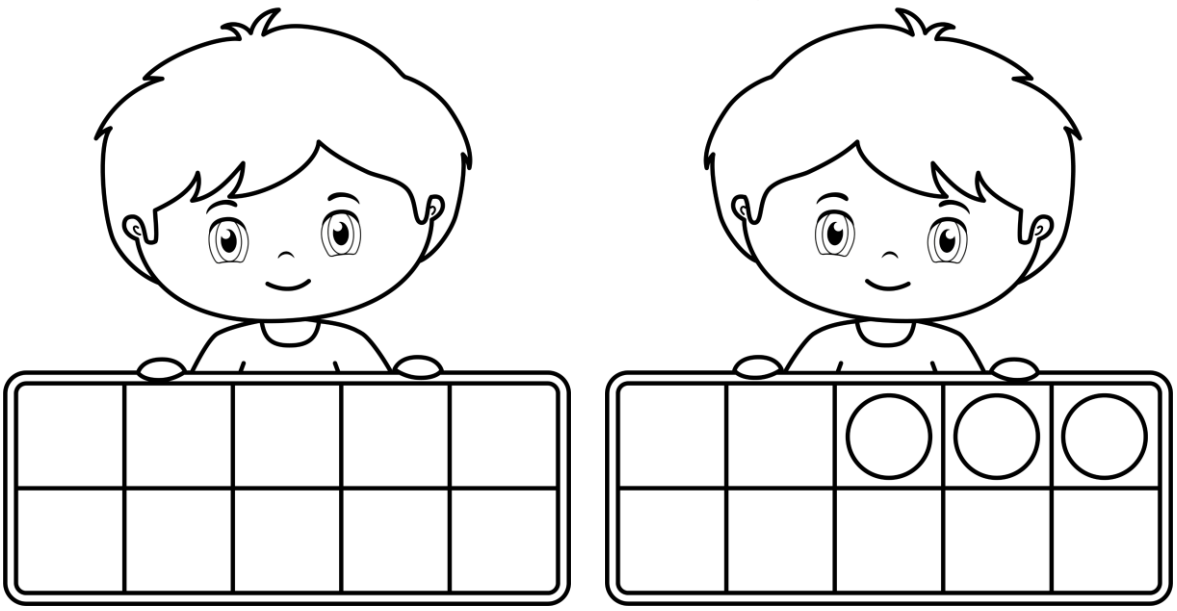

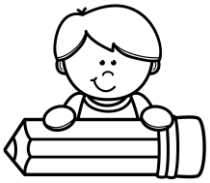

ارسم ولون العدد

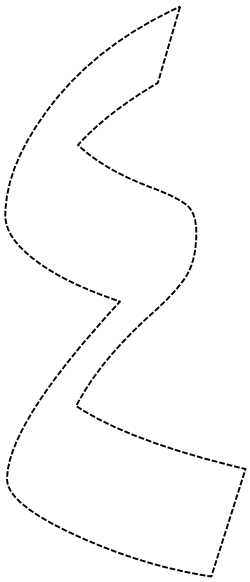

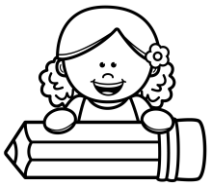

أكتب العدد

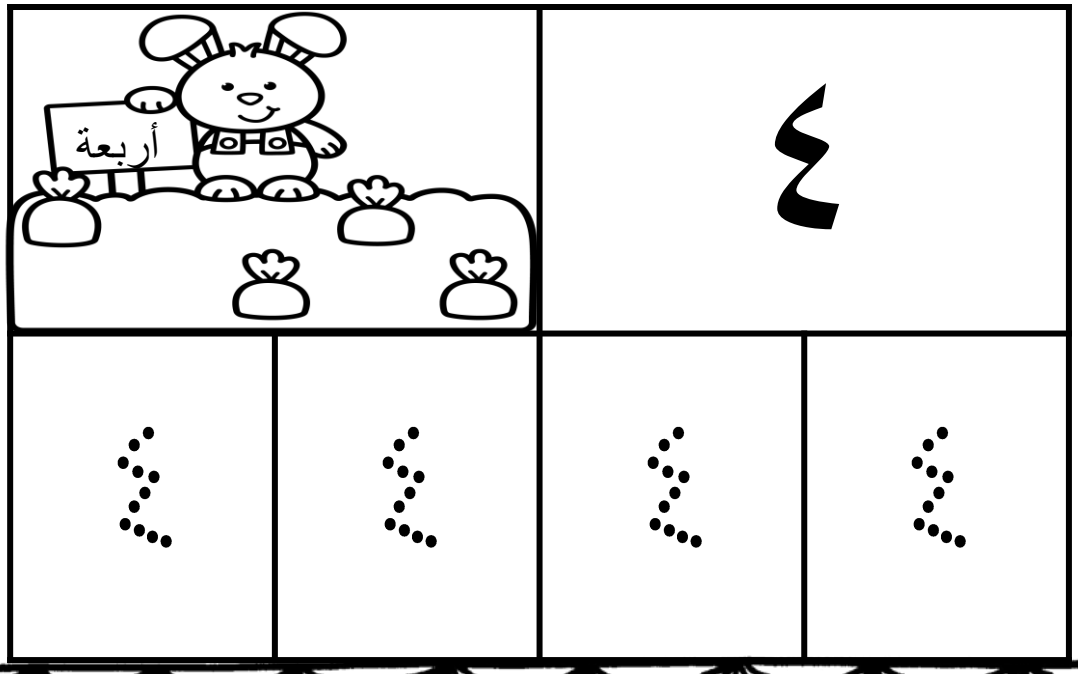

وصل العدد (٤) بما يطابقه

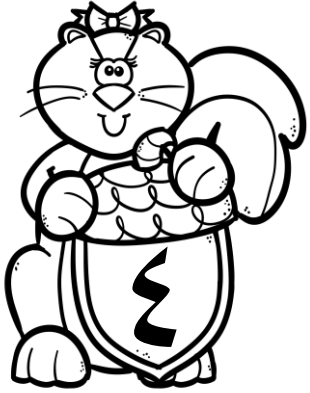

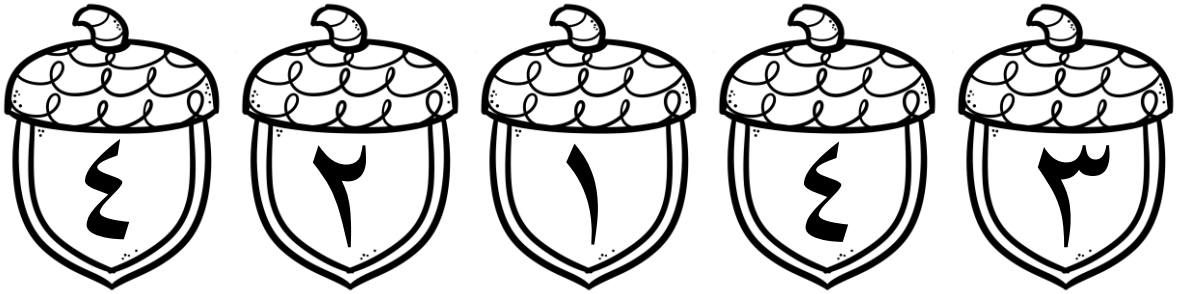

ابحث عن العدد (٤) وضع عليه دائرة

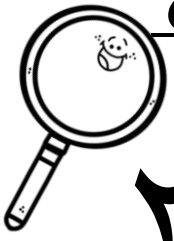

٢	٤	٣
٤		٥
٤	٧	٤

وصل العدد (٤) بالمفهوم المناسب

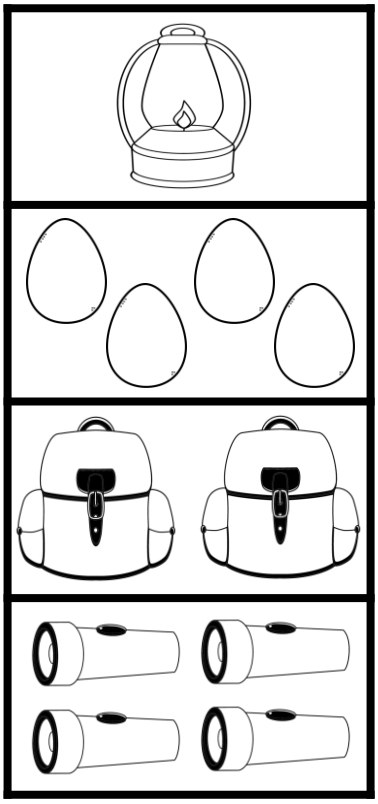

٤

ارسم دوائر كما في المثال

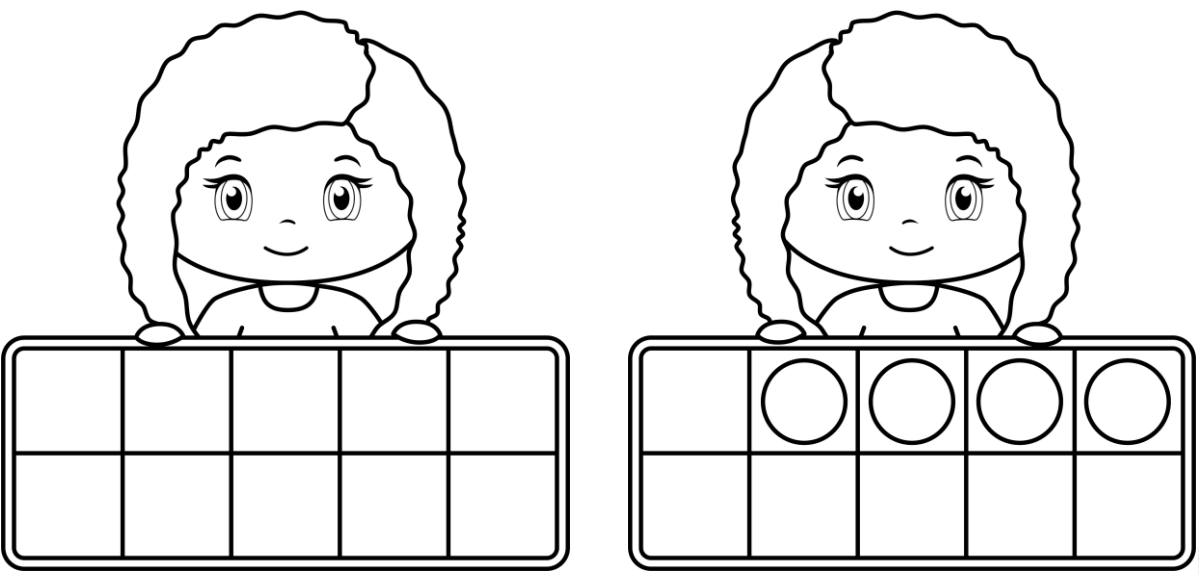

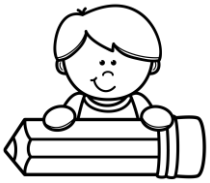

ارسم ولون العدد

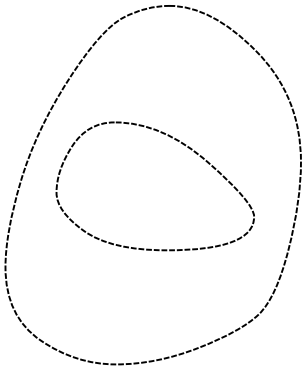

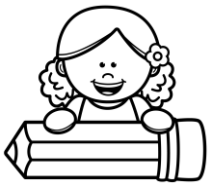

أكتب العدد

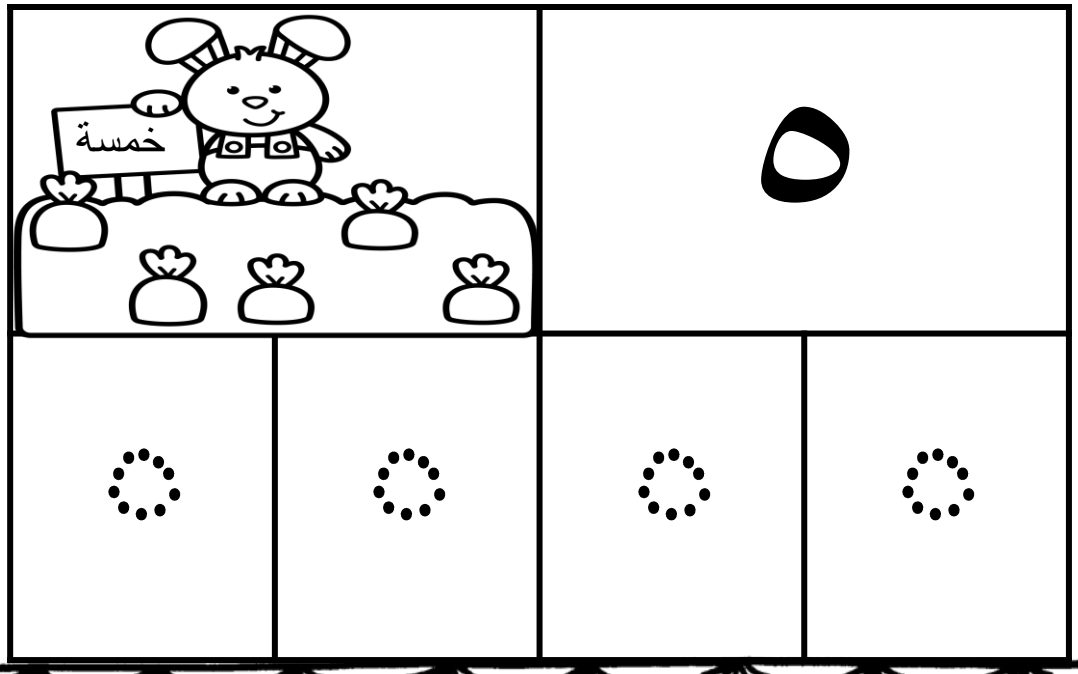

وصل العدد (0) بما يطابقه

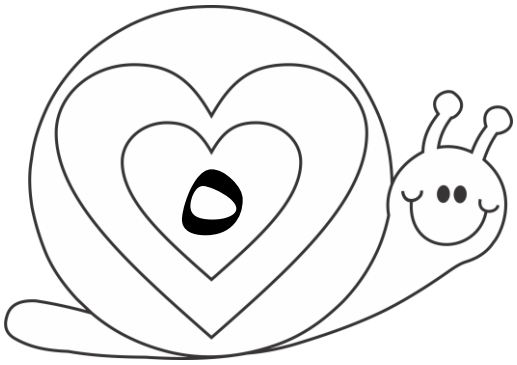

٥ ٥ ٢ ٥ ٣

ابحث عن العدد (0) وضع عليه دائرة

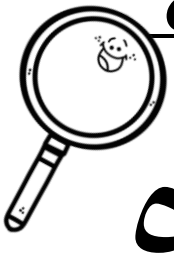

٥ ٢ ٣

٤ ٥

٥ ١ ٥

وصل العدد (0) بالمفهوم المناسب

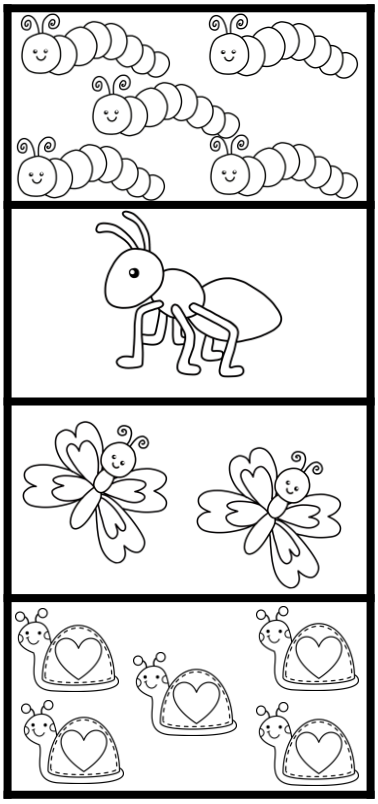

٥

ارسم دوائر كما في المثال

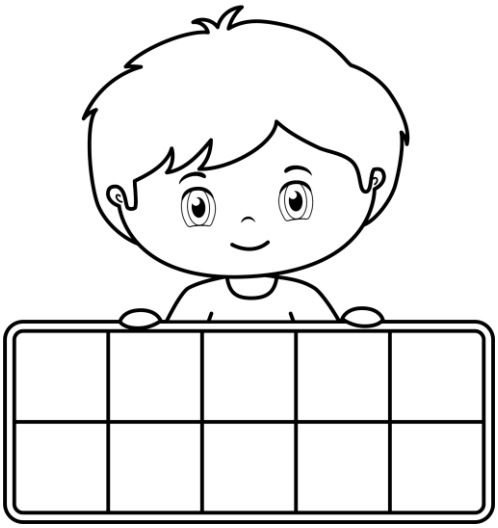

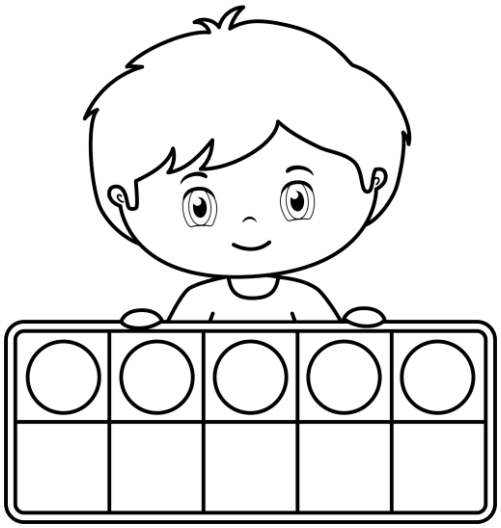

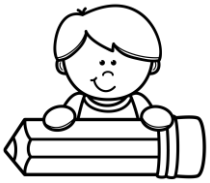

ارسم ولون العدد

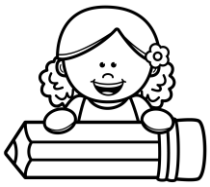

٦

أكتب العدد

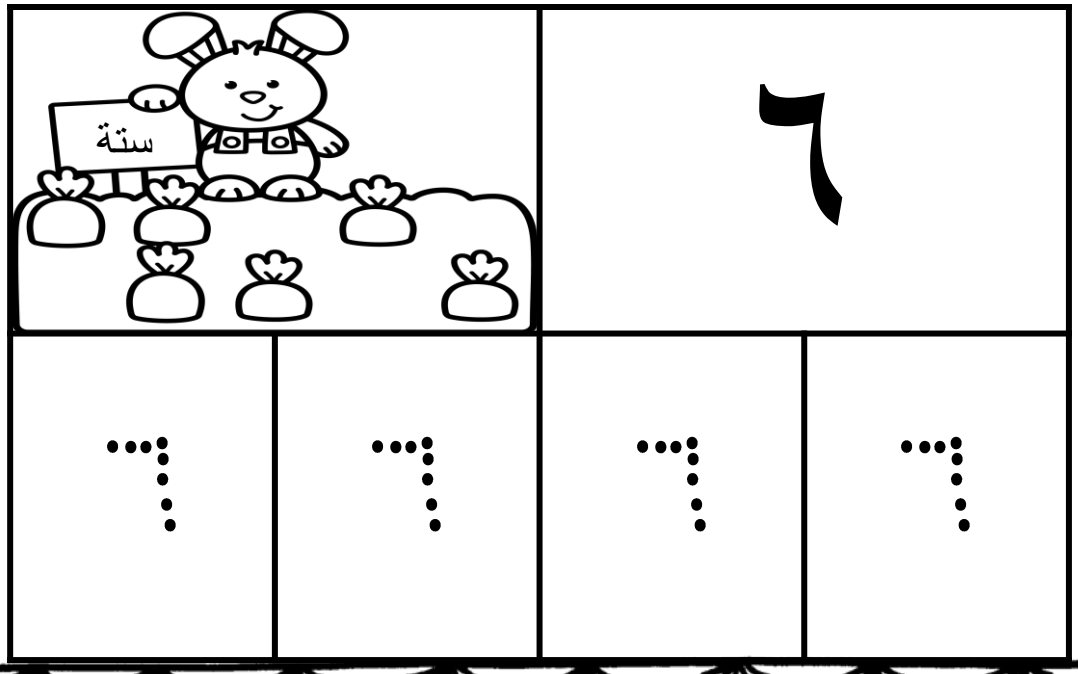

وصل العدد (٦) بما يطابقه

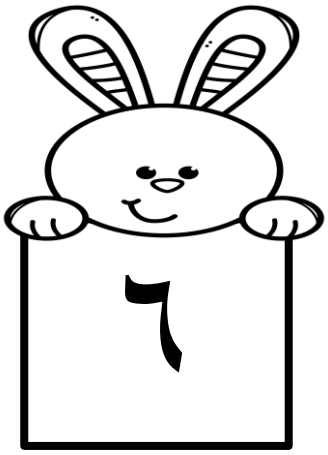

٦	٢	٦	٤	٦

ابحث عن العدد (٦) وضع عليه دائرة

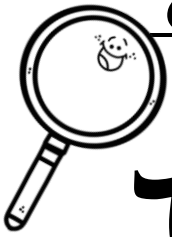

٦	٢	٦
٤		٥
١	٦	٣

وصل العدد (٦) بالمفهوم المناسب

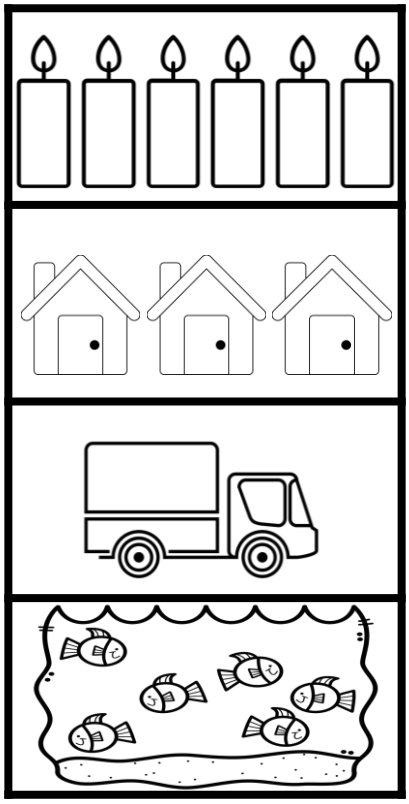

٦

ارسم دوائر كما في المثال

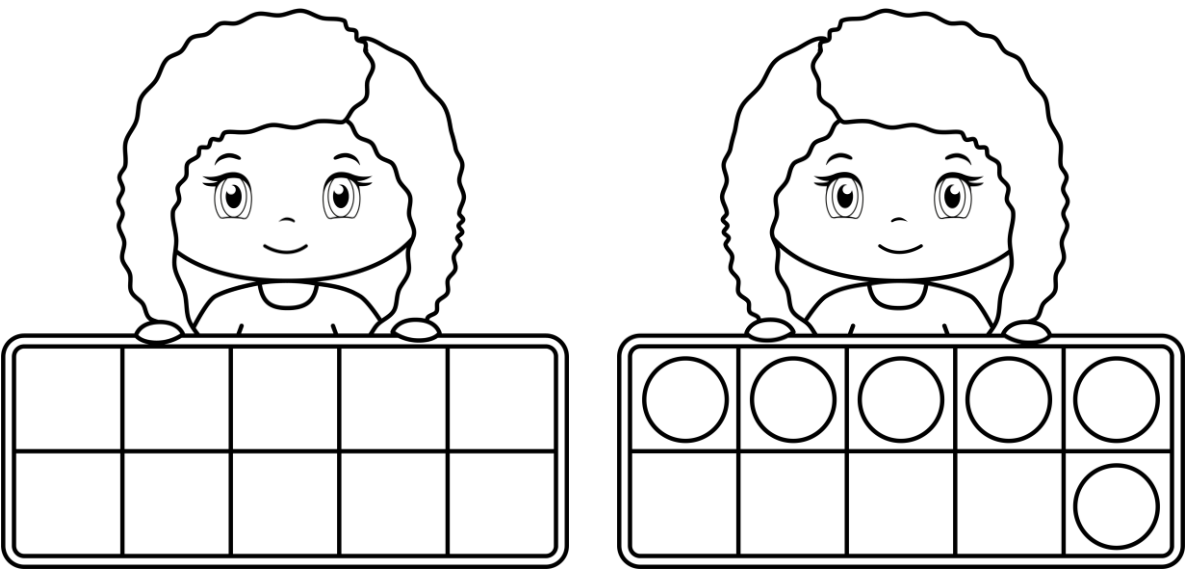

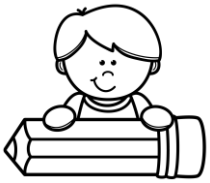

ارسم ولون العدد

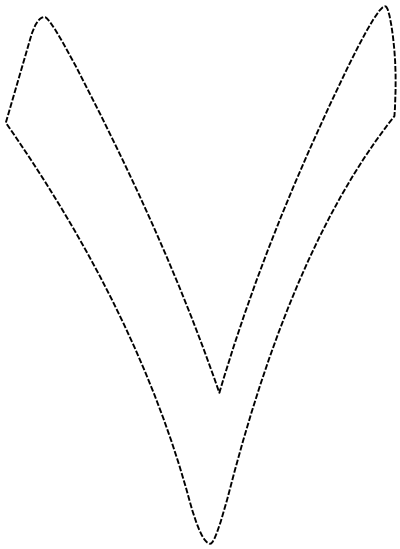

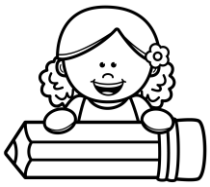

أكتب العدد

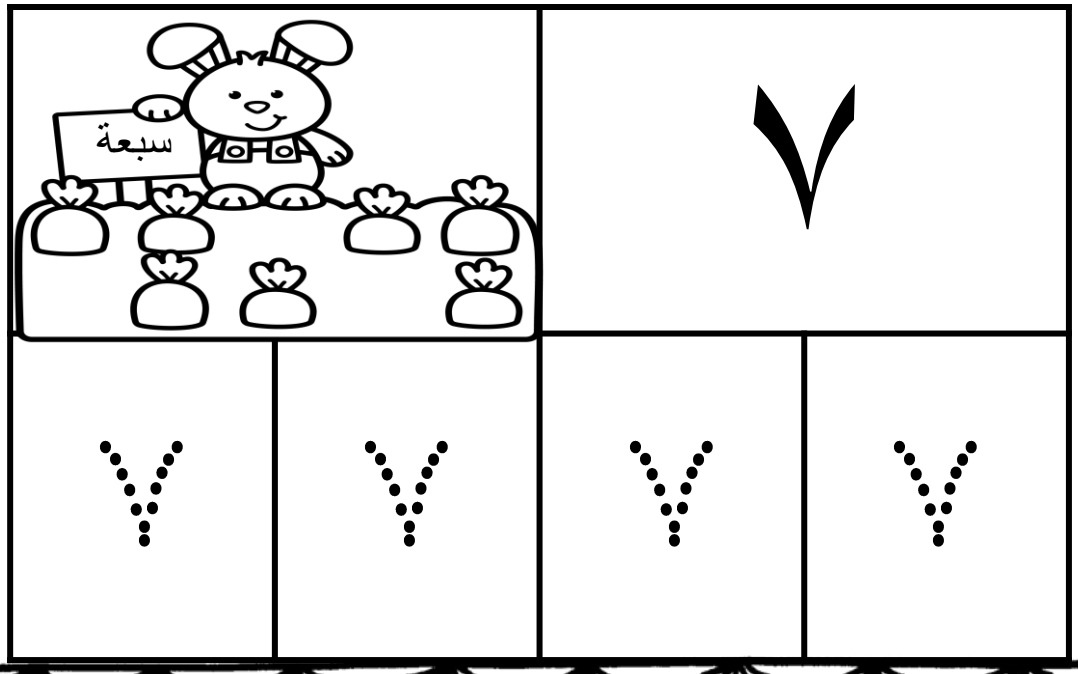

وصل العدد (٧) بما يطابقه

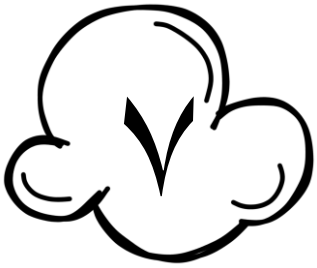

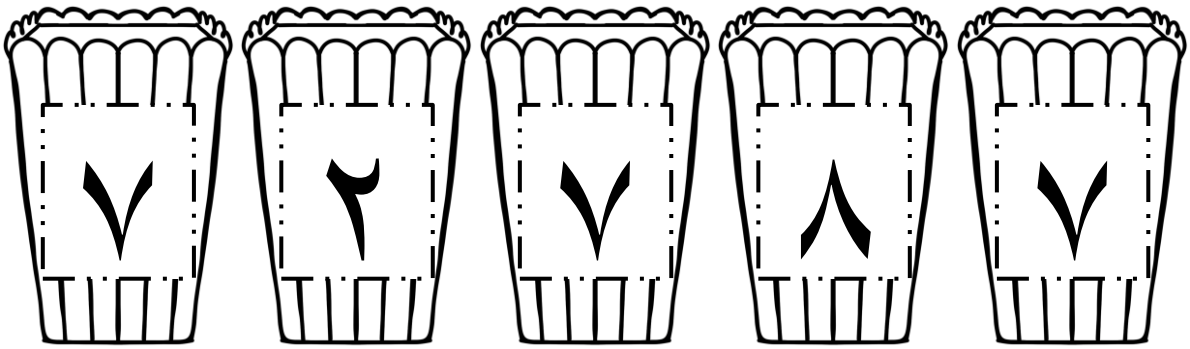

ابحث عن العدد (٧) وضع عليه دائرة

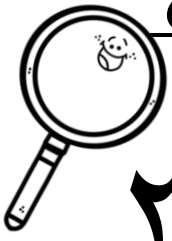

٣	٧	٦
٤		٧
٧	٢	٧

وصل العدد (٧) بالمفهوم المناسب

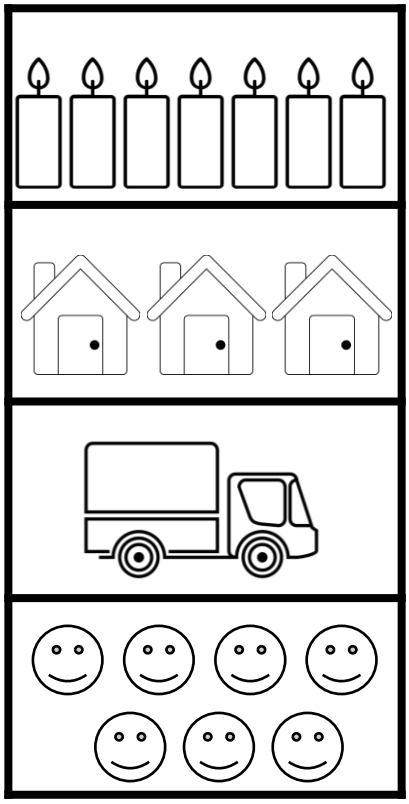

٧

ارسم دوائر كما في المثال

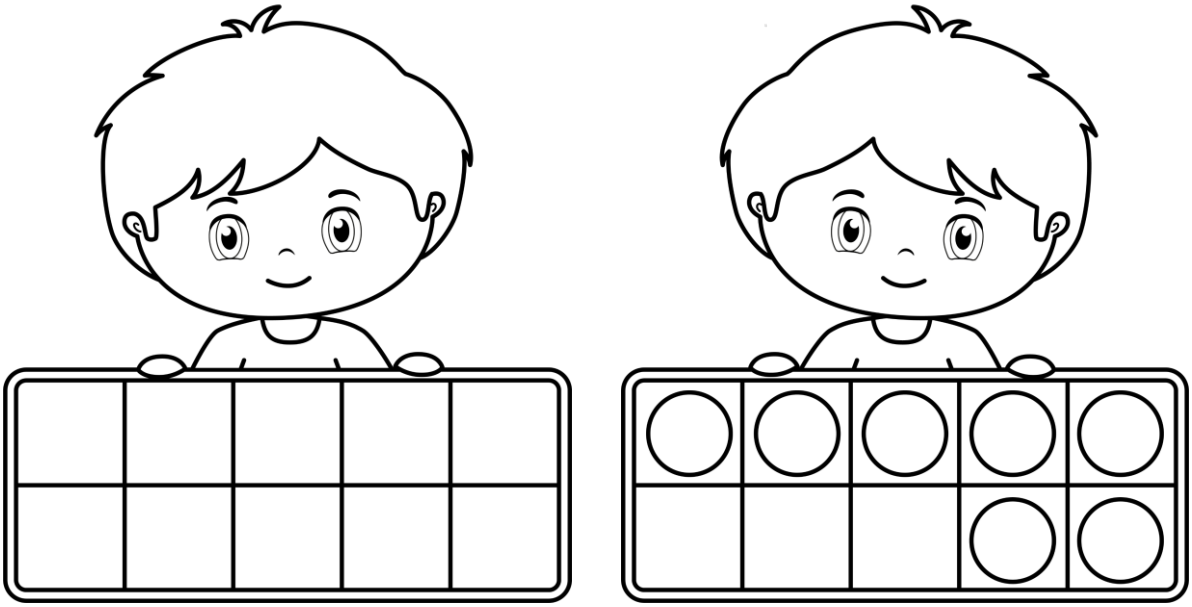

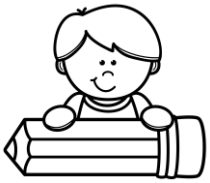

ارسم ولون العدد

٨

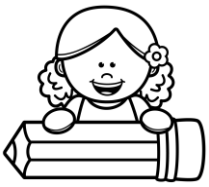

أكتب العدد

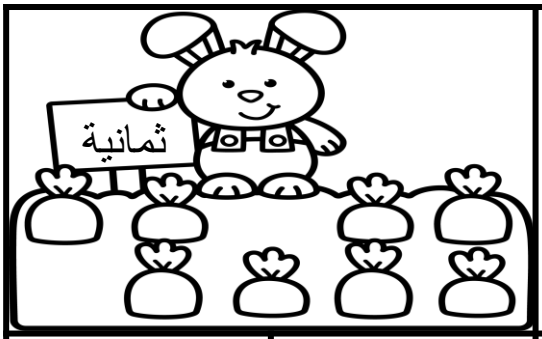	٨

٨	٨	٨	٨

وصل العدد (٨) بما يطابقه

٨

٤	٨	٦	٨	٧

ابحث عن العدد (٨) وضع عليه دائرة

٨	٧	٨
٧	٦	
٨	٥	٨

وصل العدد (٨) بالمفهوم المناسب

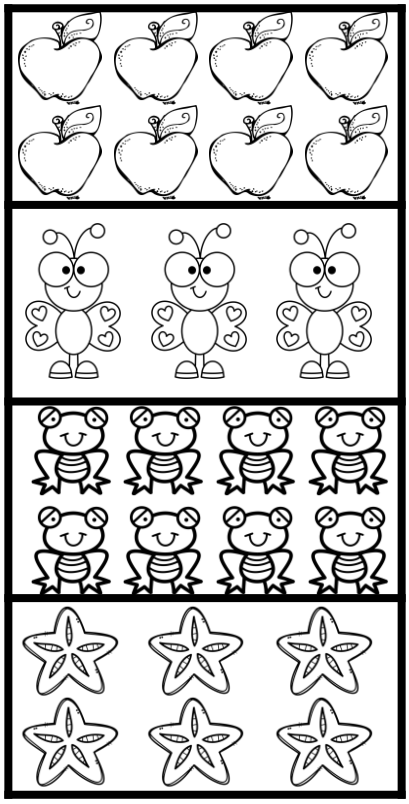

٨

ارسم دوائر كما في المثال

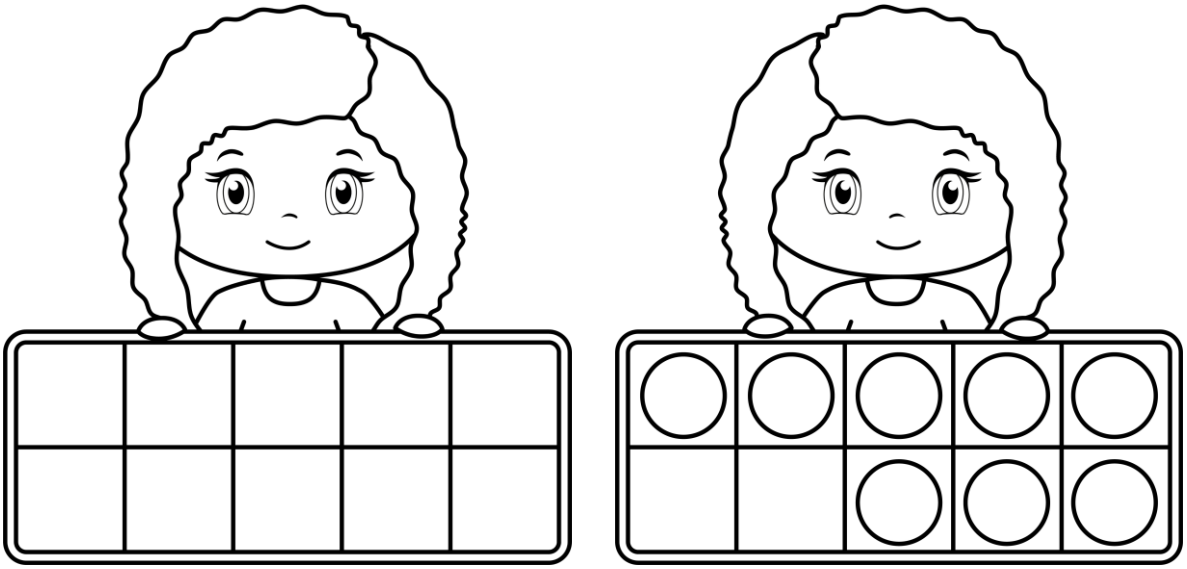

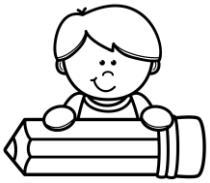

ارسم ولون العدد

٩

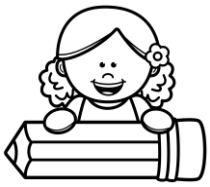

أكتب العدد

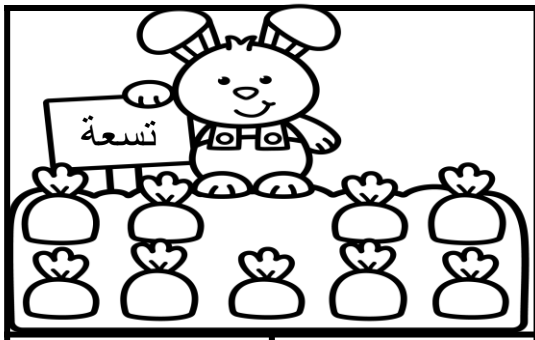

٩

٩	٩	٩	٩

وصل العدد (٩) بما يطابقه

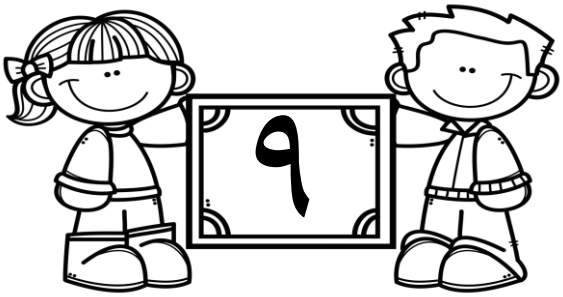

٩	٤	٩	٦	٩

ابحث عن العدد (٩) وضع عليه دائرة

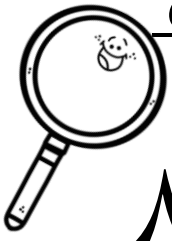

٨	٧	٩
٩		٦
٩	٥	٨

وصل العدد (٩) بالمفهوم المناسب

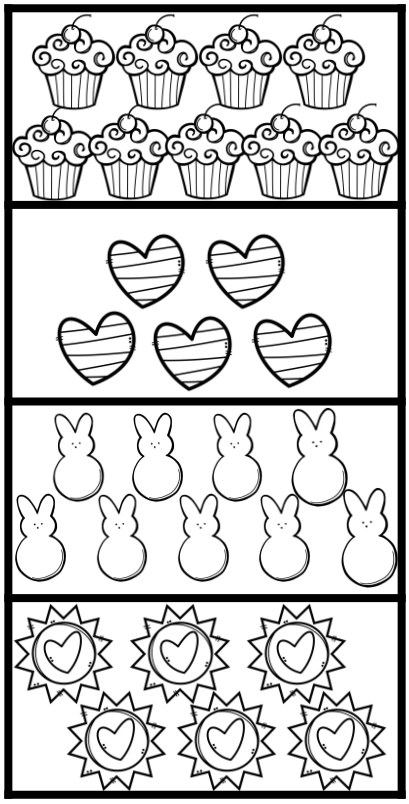

٩

ارسم دوائر كما في المثال

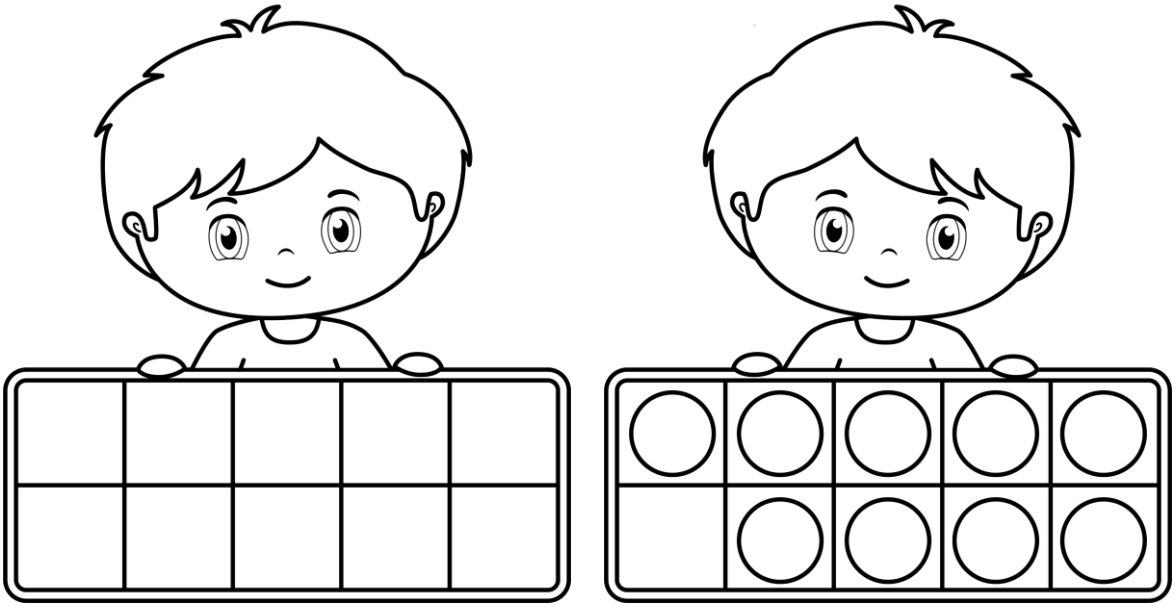

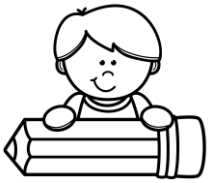

ارسم ولون العدد

١٠

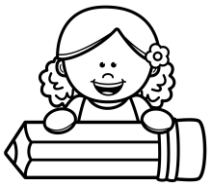

أكتب العدد

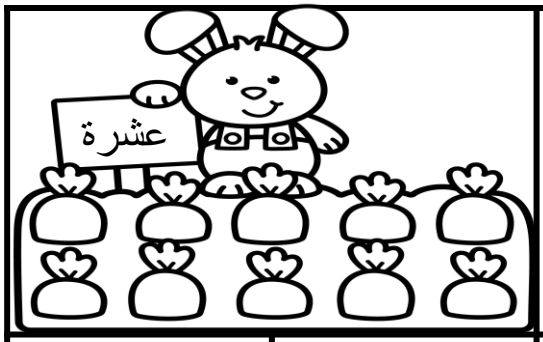

١٠

١٠ ١٠ ١٠ ١٠

وصل العدد (١٠) بما يطابقه

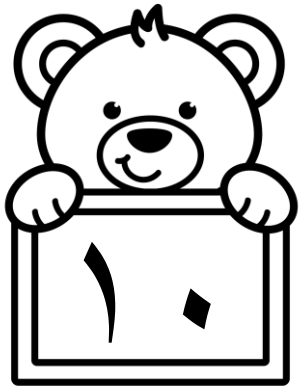

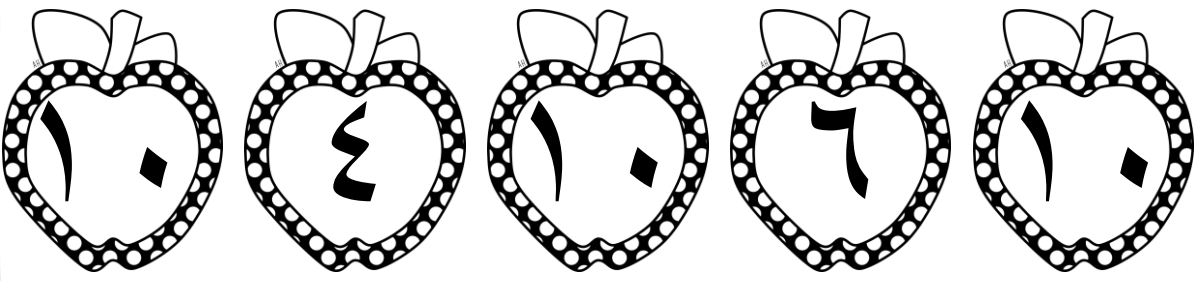

ابحث عن العدد (١٠) وضع عليه دائرة

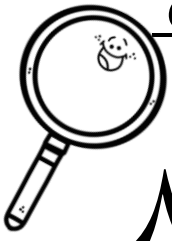

٨ ١٠ ٩

١٠ ٦

١٠ ٧ ١٠

وصل العدد (١٠) بالمفهوم المناسب

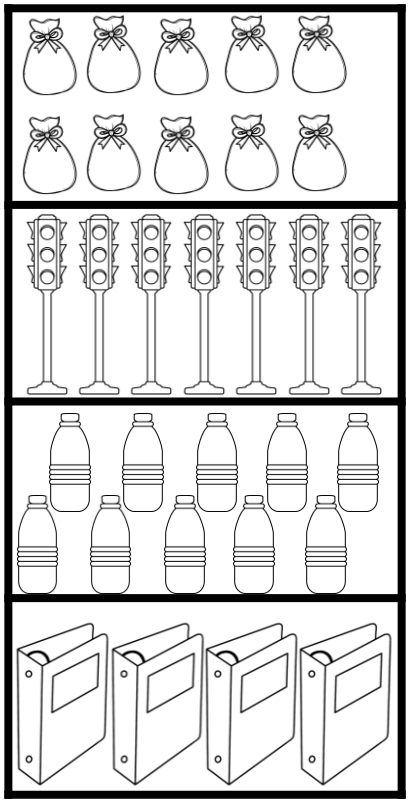

١٠

ارسم دوائر كما في المثال

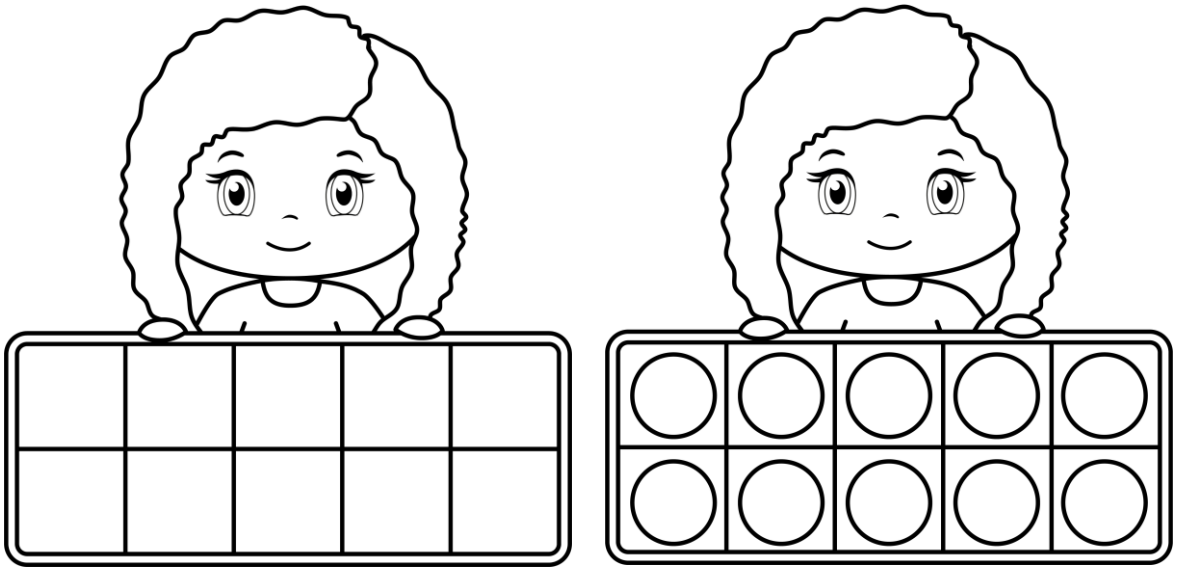

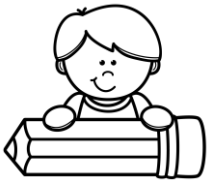

ارسم ولون العدد

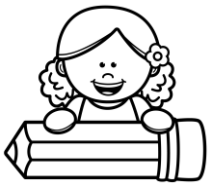

١١

أكتب العدد

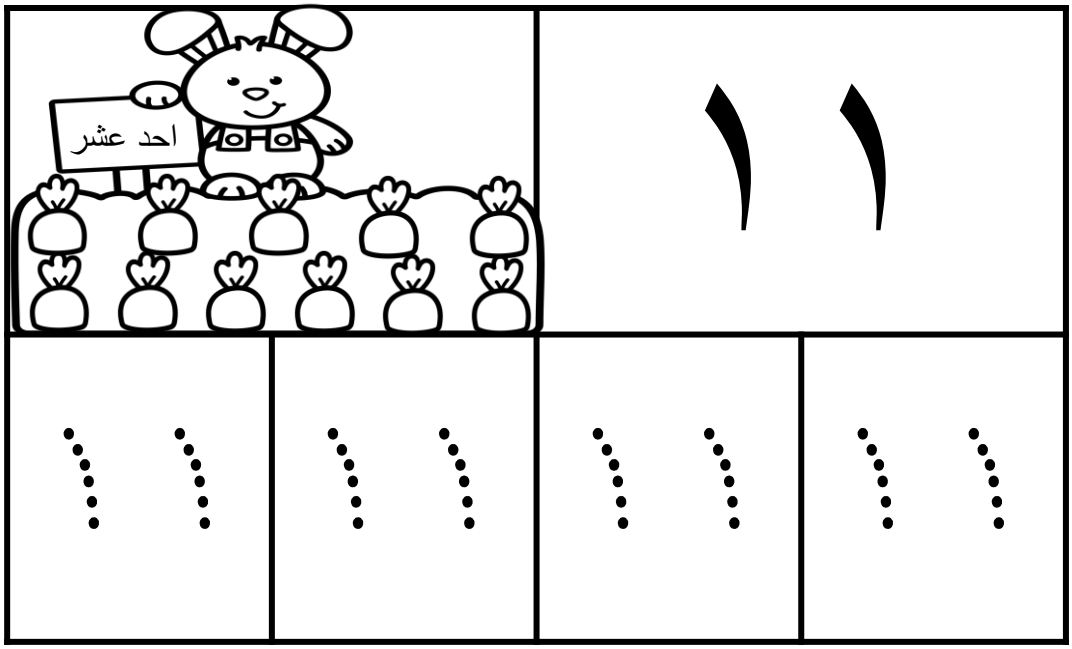

وصل العدد (١١) بما يطابقه

١١ ١٠

١٣ ١١ ١١

١١ ١٢

ابحث عن العدد (١١) وضع عليه دائرة

١١ ١٠ ١١

١١ ١٤

٩ ١٣ ١١

وصل العدد (١١) بالمفهوم المناسب

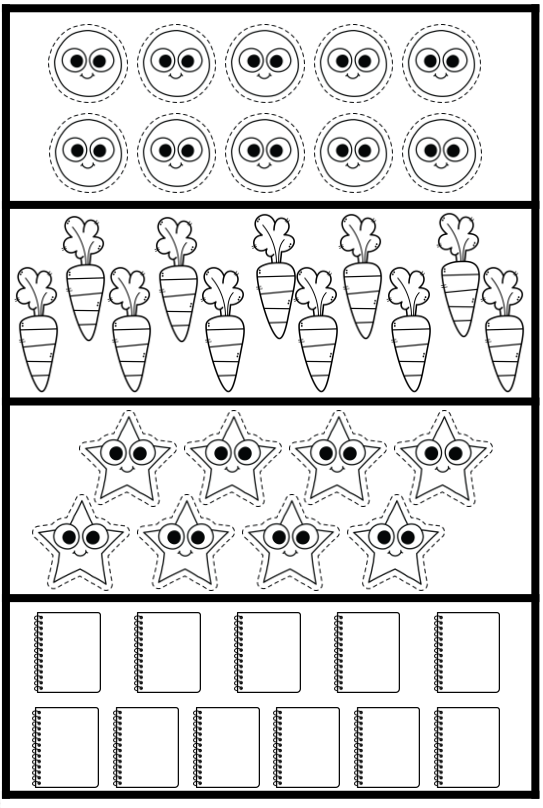

١١

ارسم دوائر كما في المثال

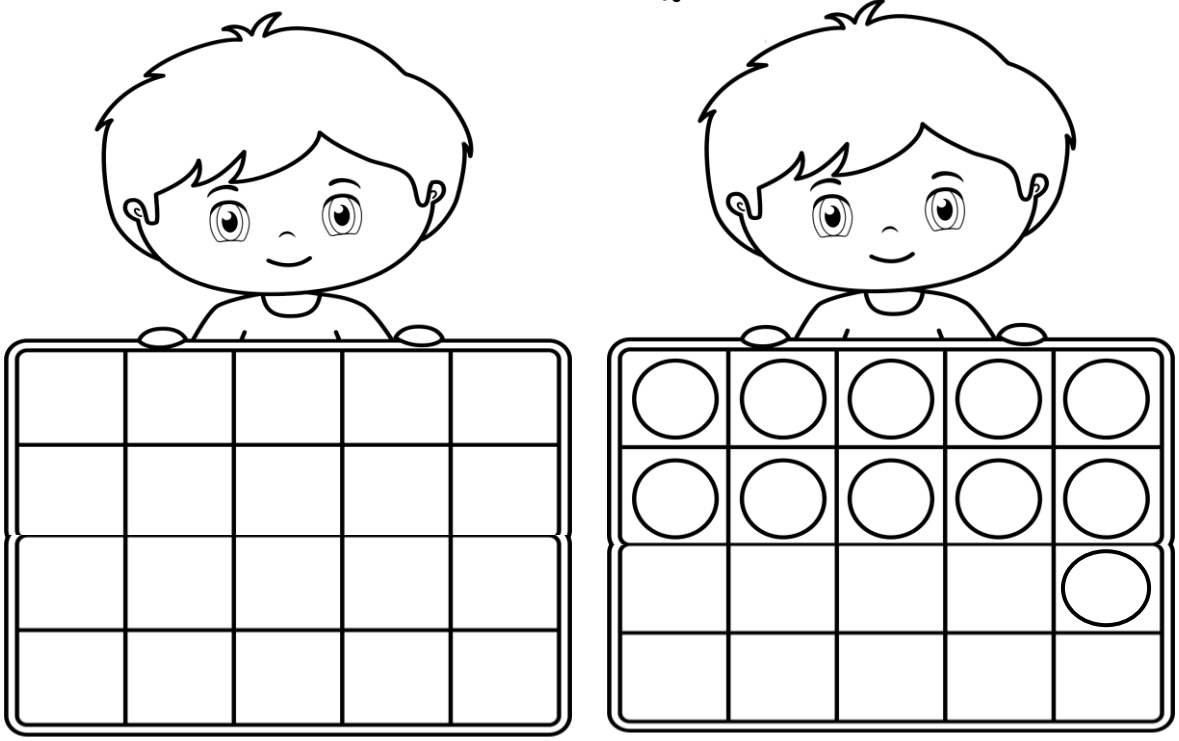

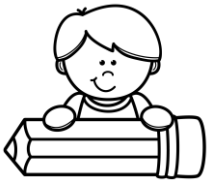

ارسم ولون العدد

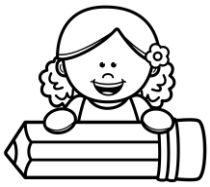

١٢

أكتب العدد

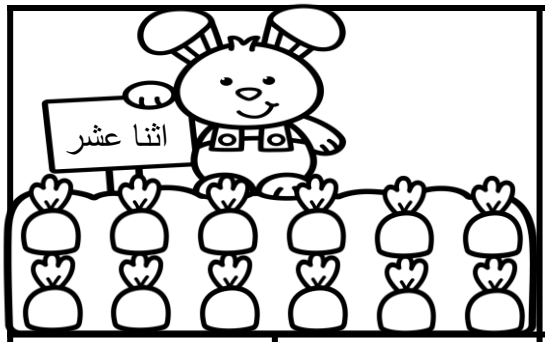	١٢

١٢	١٢	١٢	١٢

وصل العدد (١٢) بما يطابقه

١٢

١٠

١١

١٢

١٢

١٣

ابحث عن العدد (١٢) وضع عليه دائرة

١١ ١٢ ١٣

١٤ ١٢

١٢ ١٢ ١٦

وصل العدد (١٢) بالمفهوم المناسب

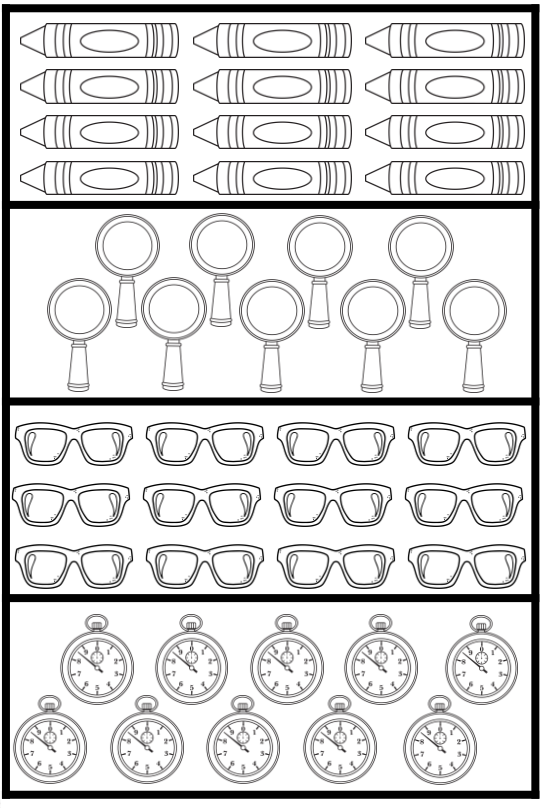

١٢

ارسم دوائر كما في المثال

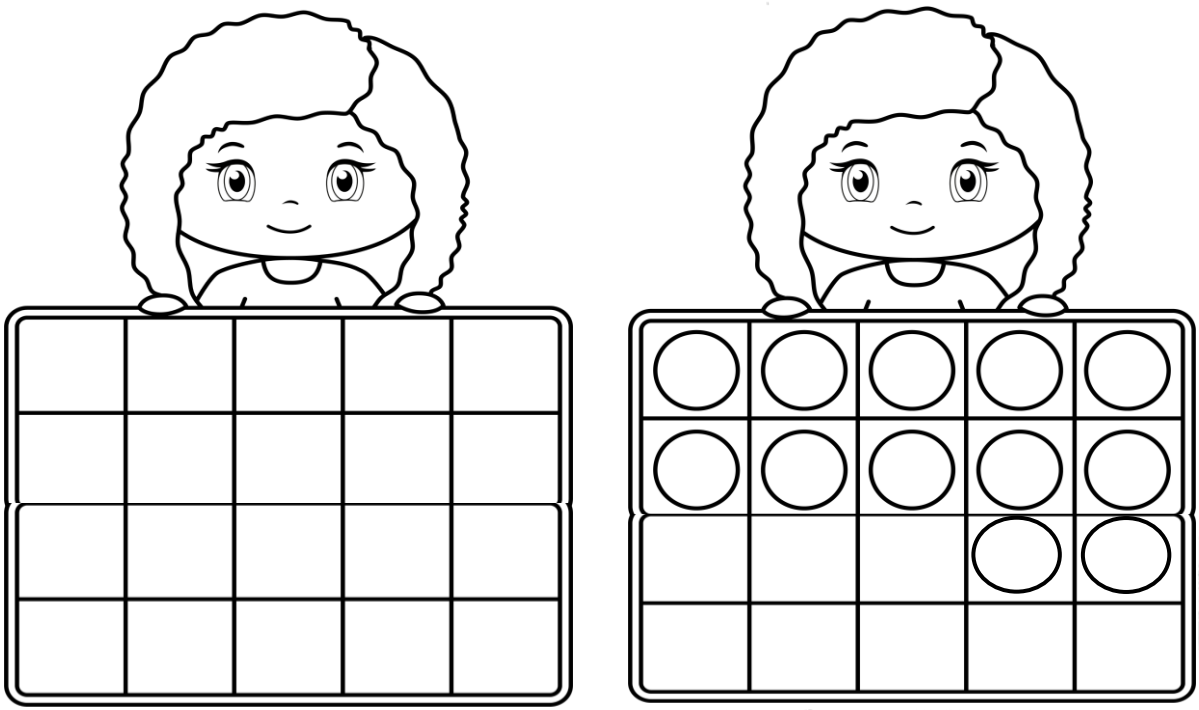

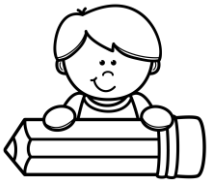

ارسم ولون العدد

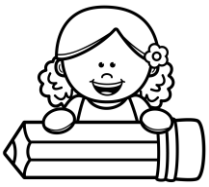

١٣

أكتب العدد

١٣	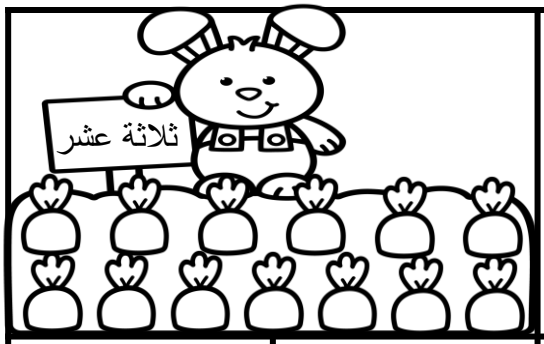

١٣	١٣	١٣	١٣

وصل العدد (١٣) بما يطابقه

١٣

١٢

١٤

١٣

١٣

١١

١٣

ابحث عن العدد (١٣) وضع عليه دائرة

١٣ ١٢ ١٣

١٢ ١٤

١٣ ١١ ١٣

وصل العدد (١٣) بالمفهوم المناسب

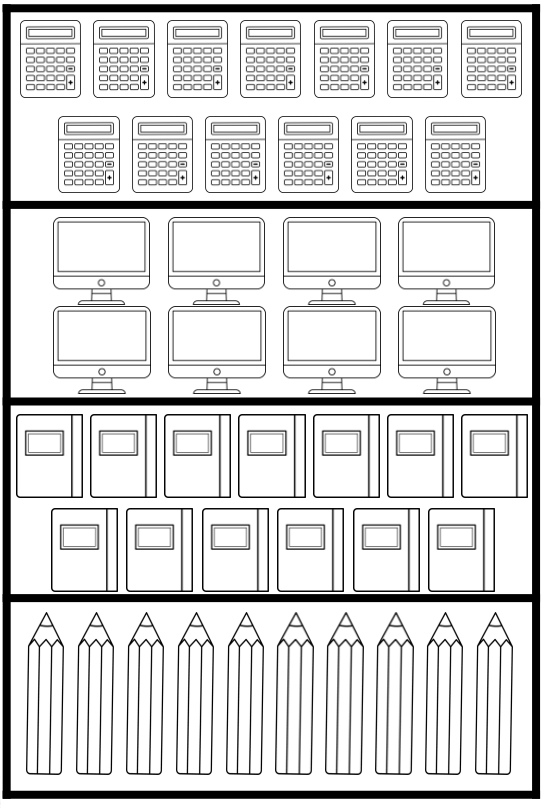

١٣

ارسم دوائر كما في المثال

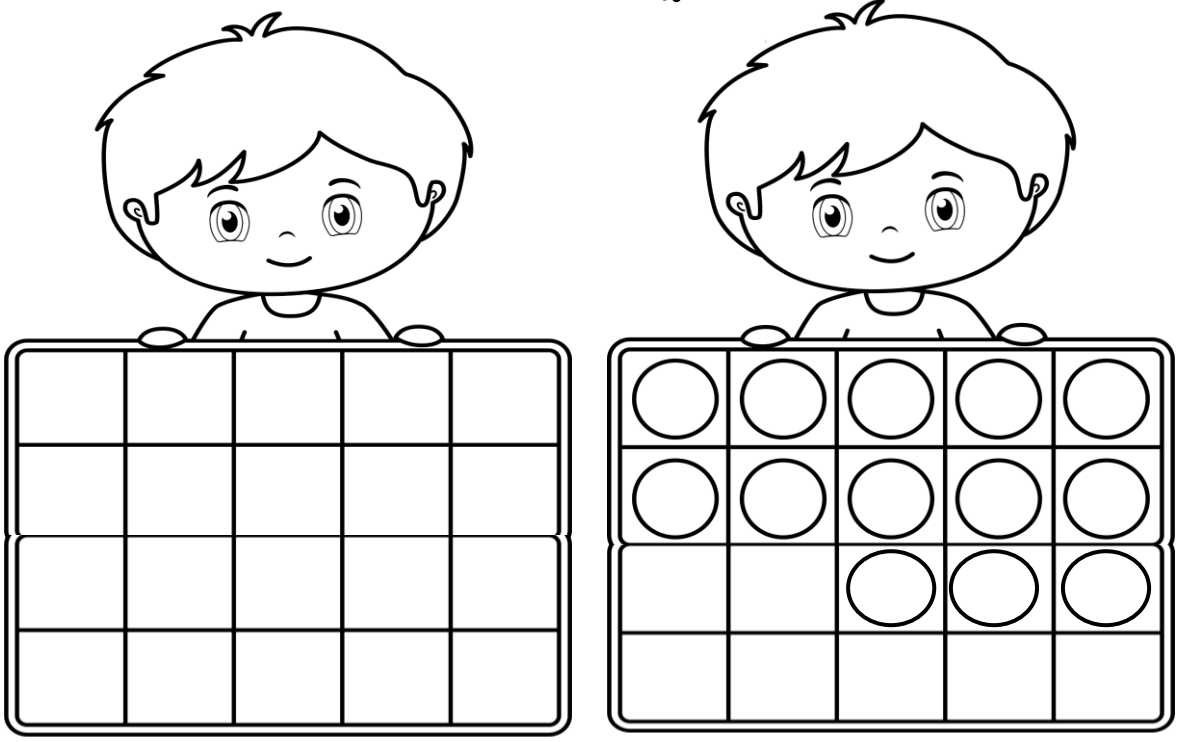

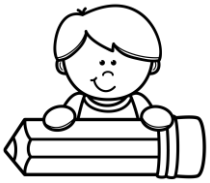

ارسم ولون العدد

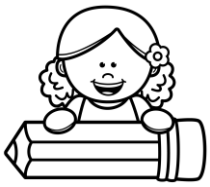

١٤

أكتب العدد

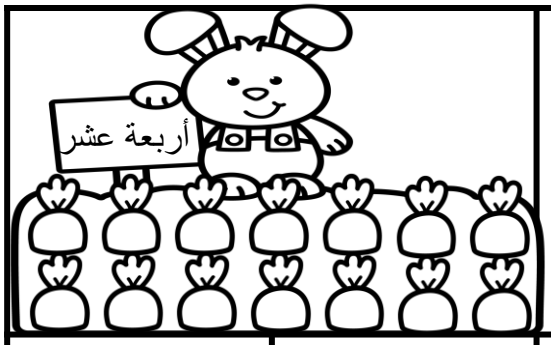

١٤

١٤	١٤	١٤	١٤

وصل العدد (١٤) بما يطابقه

١٤ ١١ ١٤

١٤

١٣ ١٤ ١٢

ابحث عن العدد (١٤) وضع عليه دائرة

١٣ ١٤ ١٢

١٤ ١١

١٤ ١٠ ١٤

وصل العدد (١٤) بالمفهوم المناسب

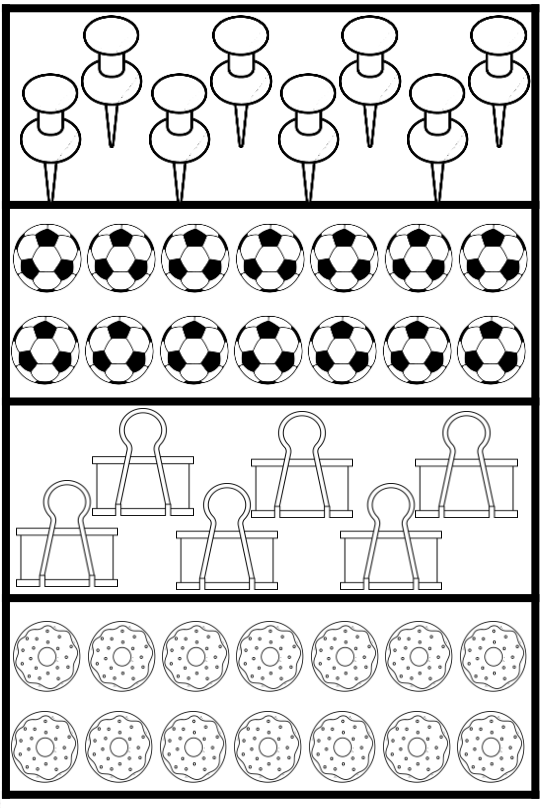

١٤

ارسم دوائر كما في المثال

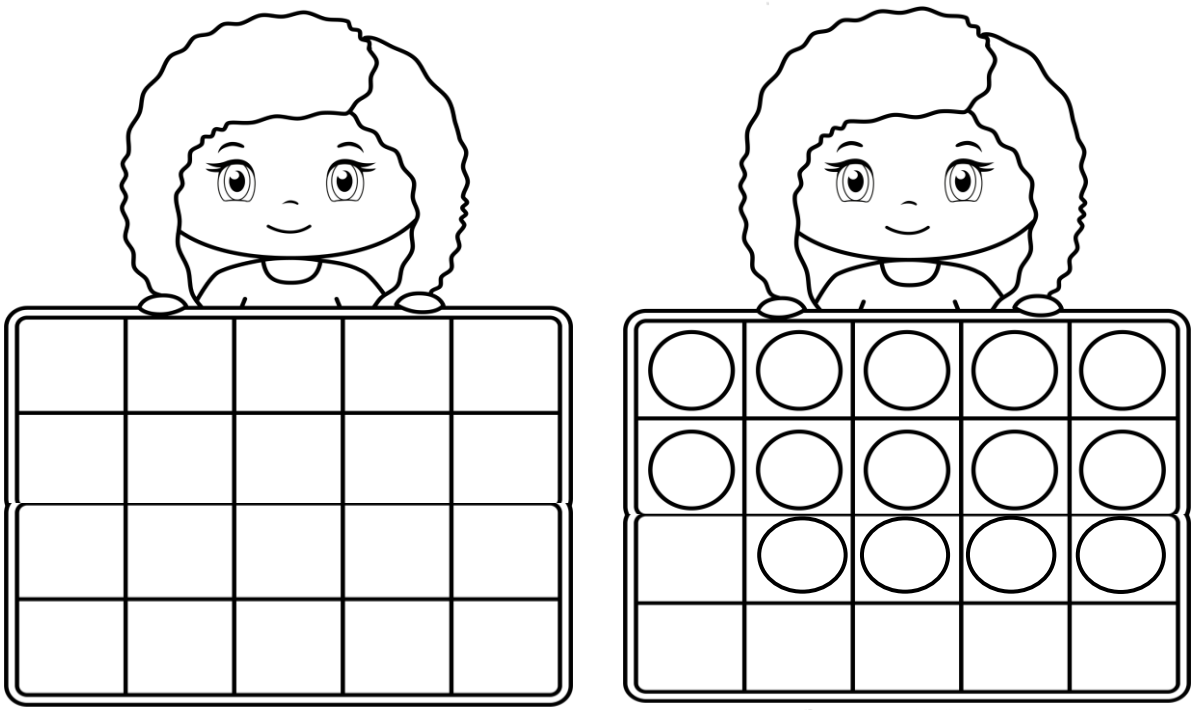

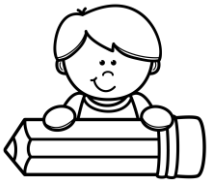

ارسم ولون العدد

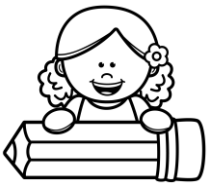

١٥

أكتب العدد

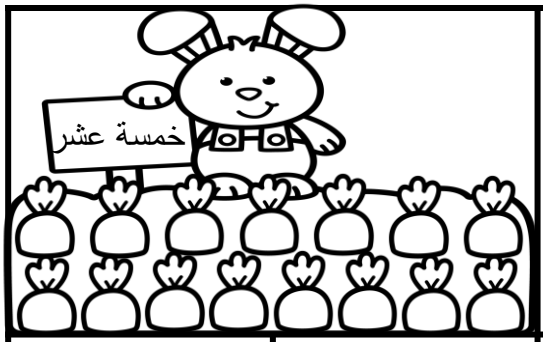	١٥

١٥	١٥	١٥	١٥

وصل العدد (10) بما يطابقه

١٥ ١٢

١٣ ١٥ ١٥

١٥ ١٤

ابحث عن العدد (10) وضع عليه دائرة

١٥ ١٤ ١٥

١٥ ١٢

١٣ ١٠ ١٥

وصل العدد (10) بالمفهوم المناسب

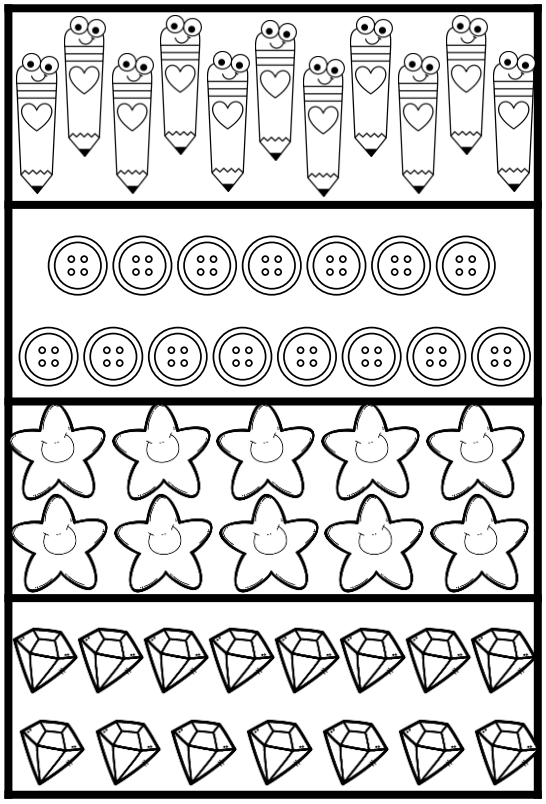

١٥

ارسم دوائر كما في المثال

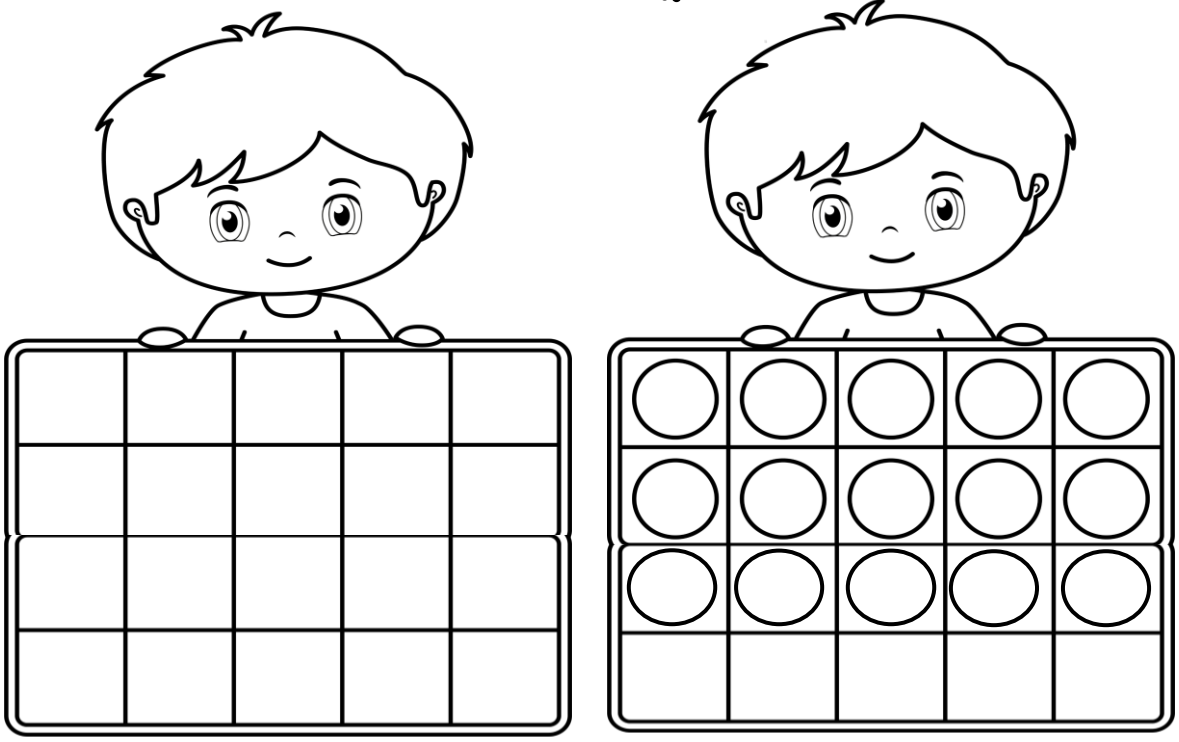

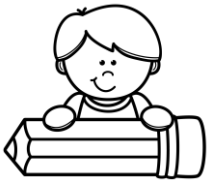

ارسم ولون العدد

١٦

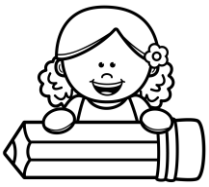

أكتب العدد

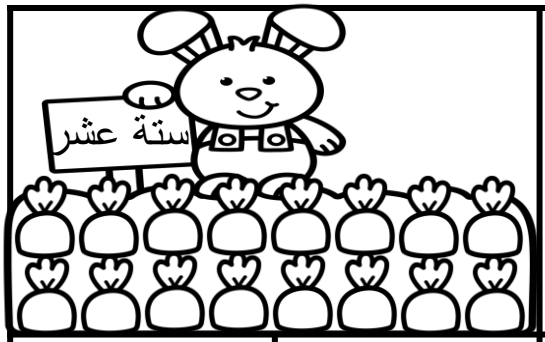

١٦

١٦	١٦	١٦	١٦

وصل العدد (١٦) بما يطابقه

١٦

١٢

١٥

١٦

١٦

١٤

ابحث عن العدد (١٦) وضع عليه دائرة

١٥ ١٦ ١٤

١٢ ١٦

١٦ ١٣ ١٦

وصل العدد (١٦) بالمفهوم المناسب

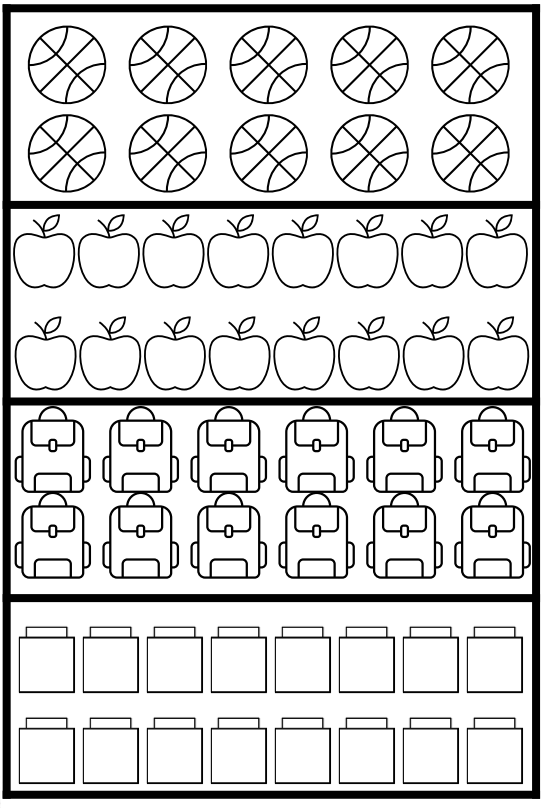

١٦

ارسم دوائر كما في المثال

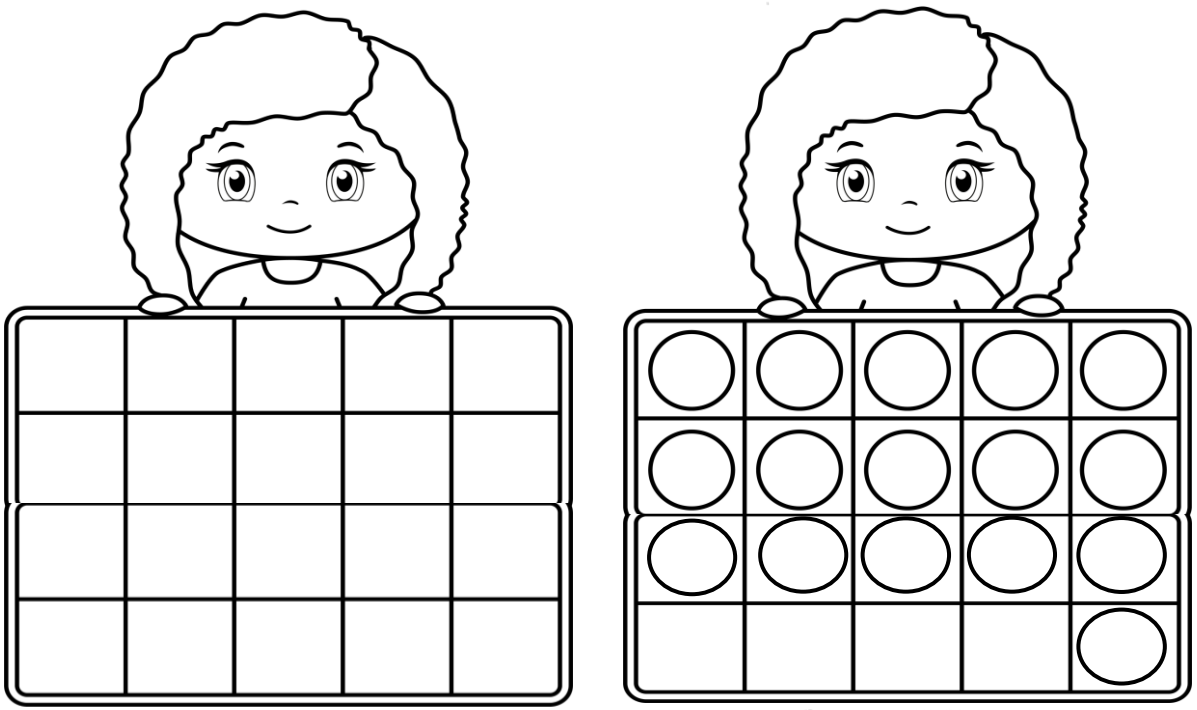

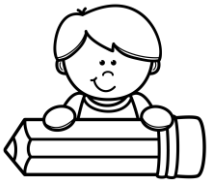

ارسم ولون العدد

١٧

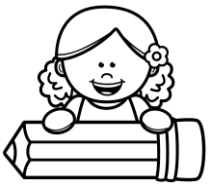

أكتب العدد

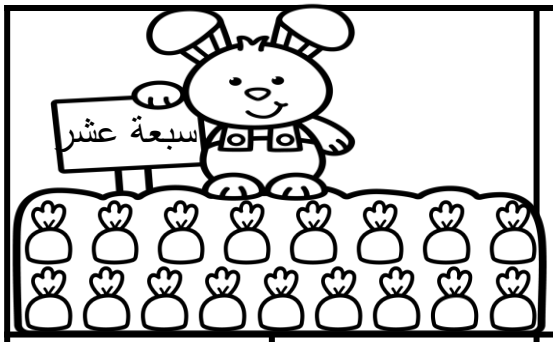

١٧

١٧	١٧	١٧	١٧

وصل العدد (١٧) بما يطابقه

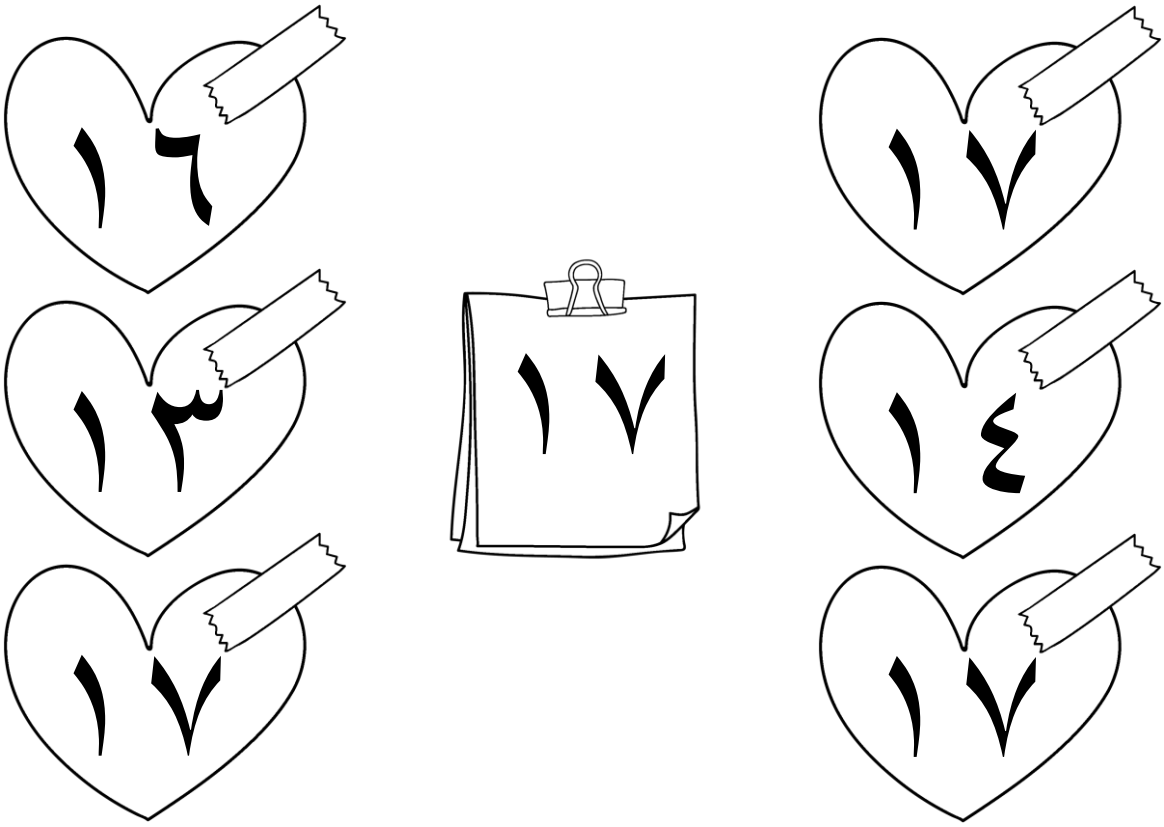

ابحث عن العدد (١٧) وضع عليه دائرة

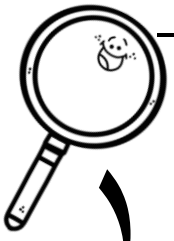

١٤ ١٦ ١٧

١٧ ١٢

١٨ ١٧ ١٥

وصل العدد (١٧) بالمفهوم المناسب

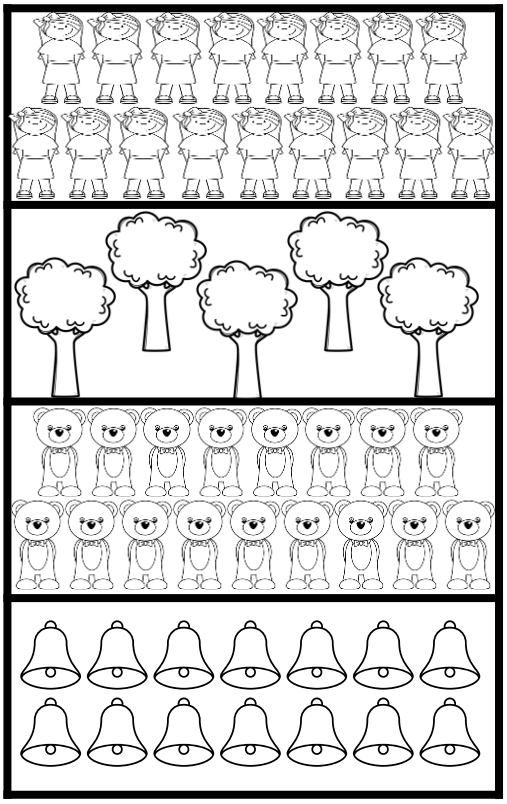

١٧

ارسم دوائر كما في المثال

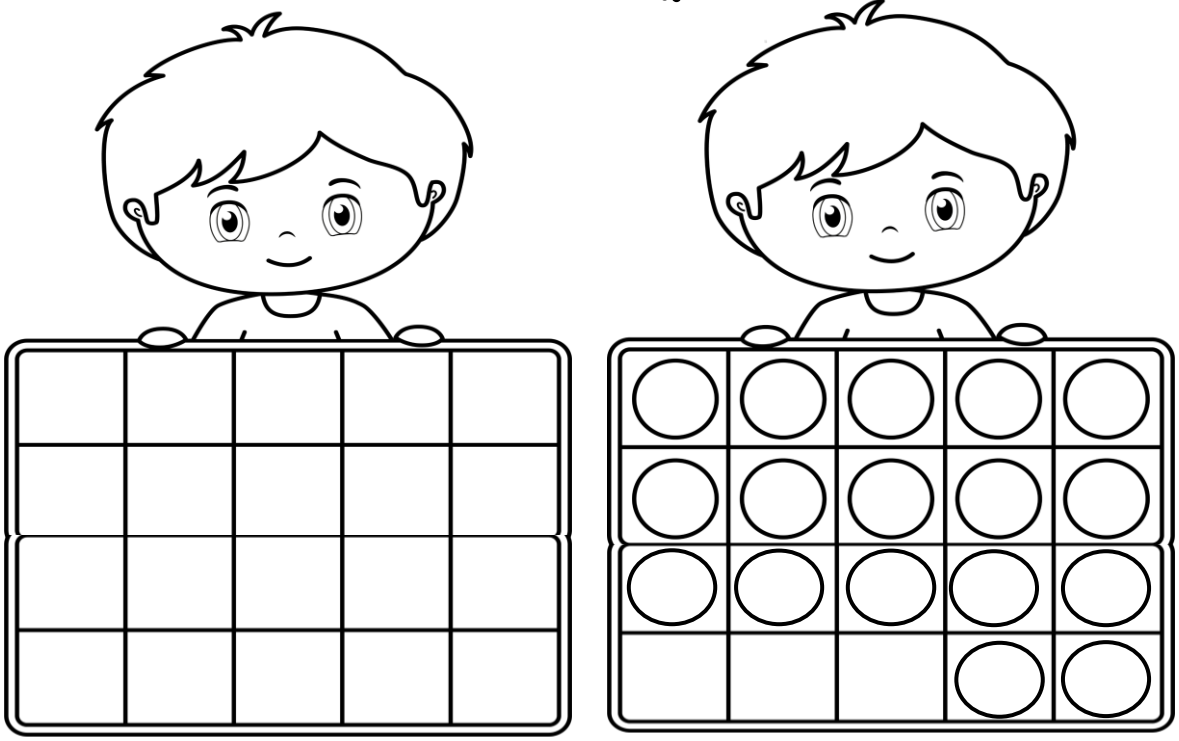

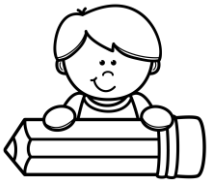

ارسم ولون العدد

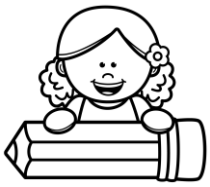

١٨

أكتب العدد

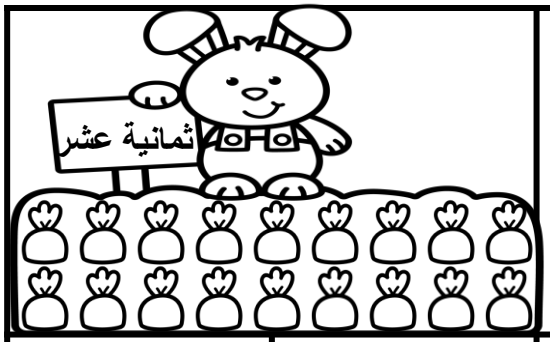

١٨

١٨	١٨	١٨	١٨

وصل العدد (١٨) بما يطابقه

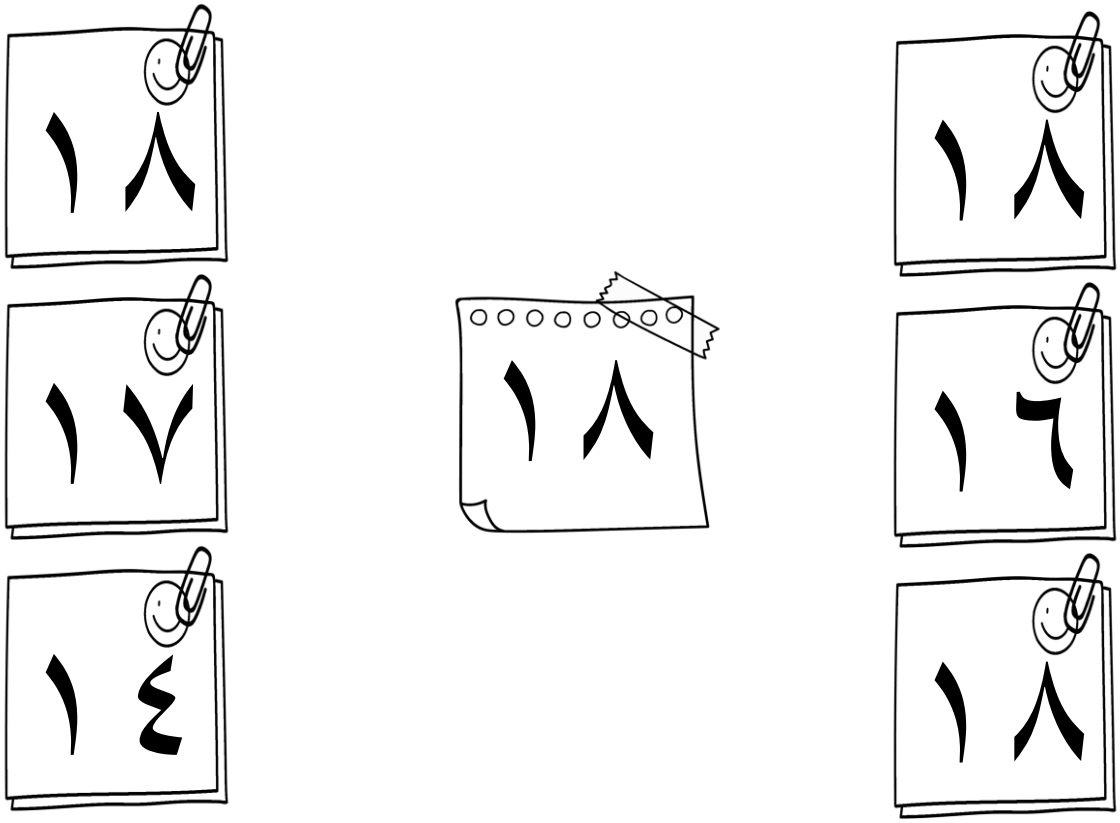

ابحث عن العدد (١٨) وضع عليه دائرة

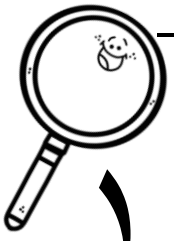

١٨ ١٦ ١٨

١٧ ١٨

١٨ ١٦ ١٤

وصل العدد (١٨) بالمفهوم المناسب

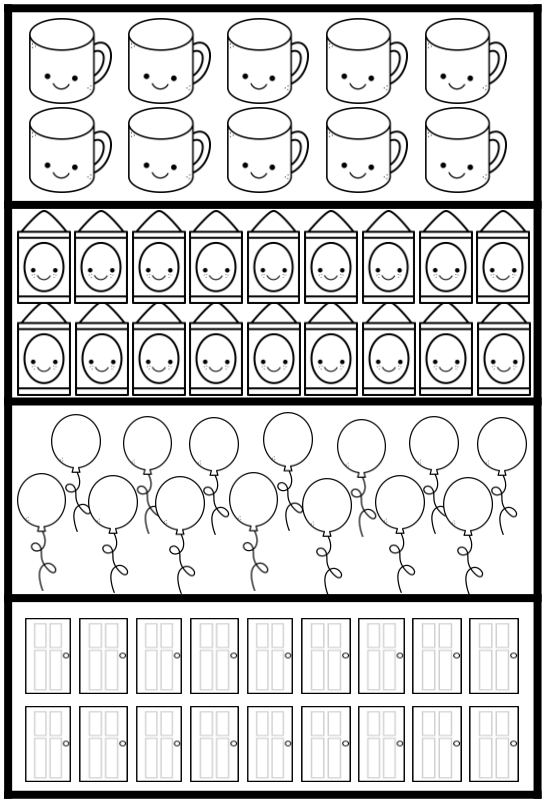

١٨

ارسم دوائر كما في المثال

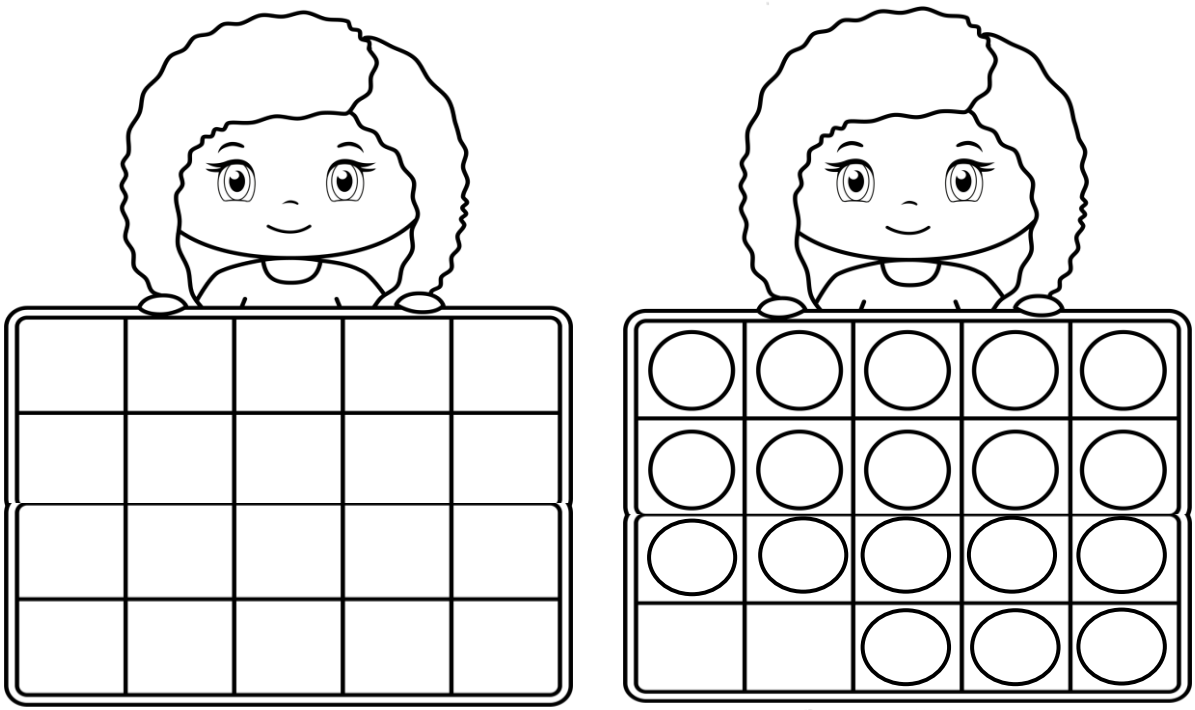

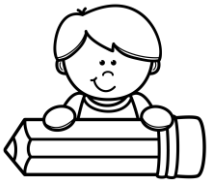

ارسم ولون العدد

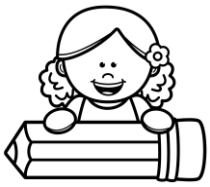

١٩

أكتب العدد

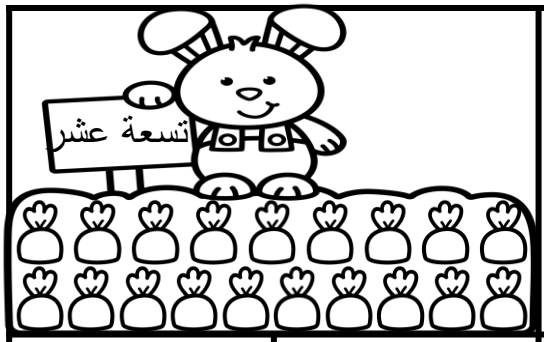	١٩

١٩	١٩	١٩	١٩

وصل العدد (١٩) بما يطابقه

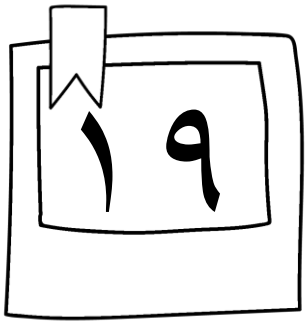

١٩	١٩
١٣	١٦
٢٠	١٩

ابحث عن العدد (١٩) وضع عليه دائرة

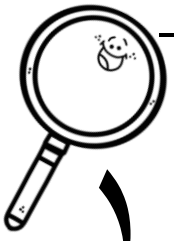

١٨ ١٩ ١٦

٢٠ ١٩

١٤ ١٩ ١٧

وصل العدد (١٩) بالمفهوم المناسب

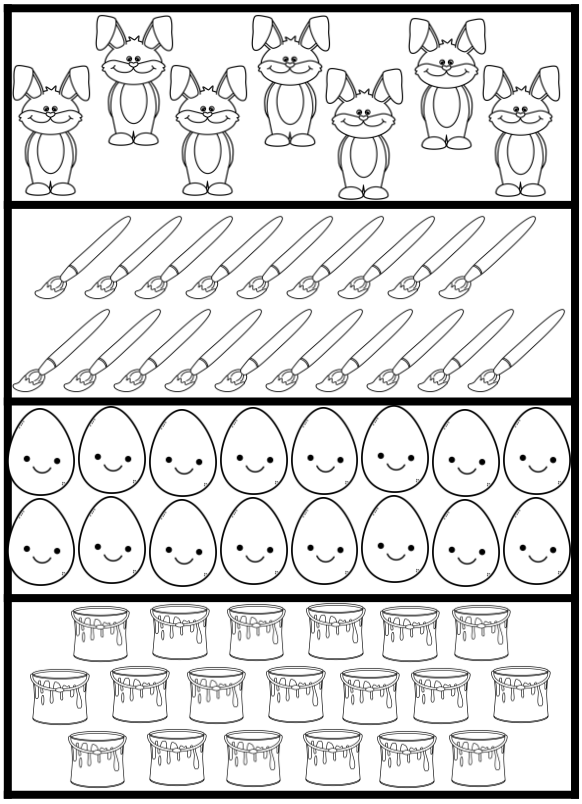

١٩

ارسم دوائر كما في المثال

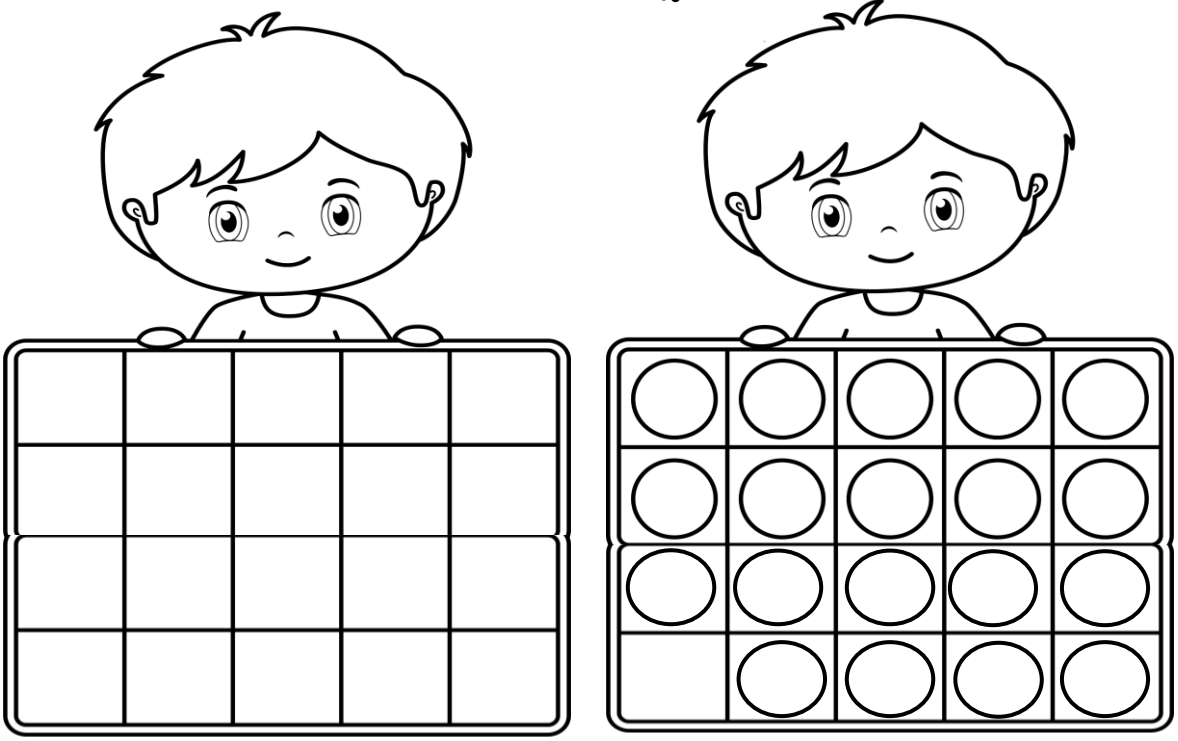

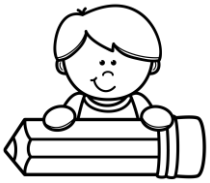

ارسم ولون العدد

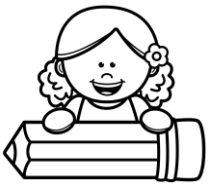

٢٠

أكتب العدد

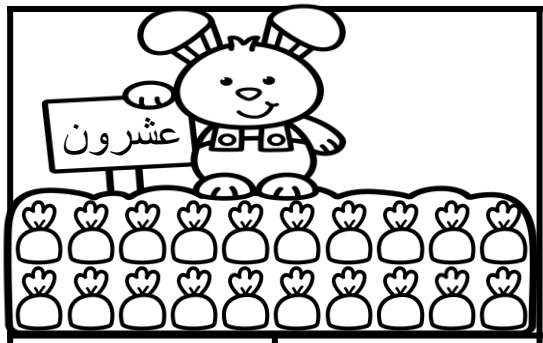

٢٠

٢٠ ٢٠ ٢٠ ٢٠

وصل العدد (٢٠) بما يطابقه

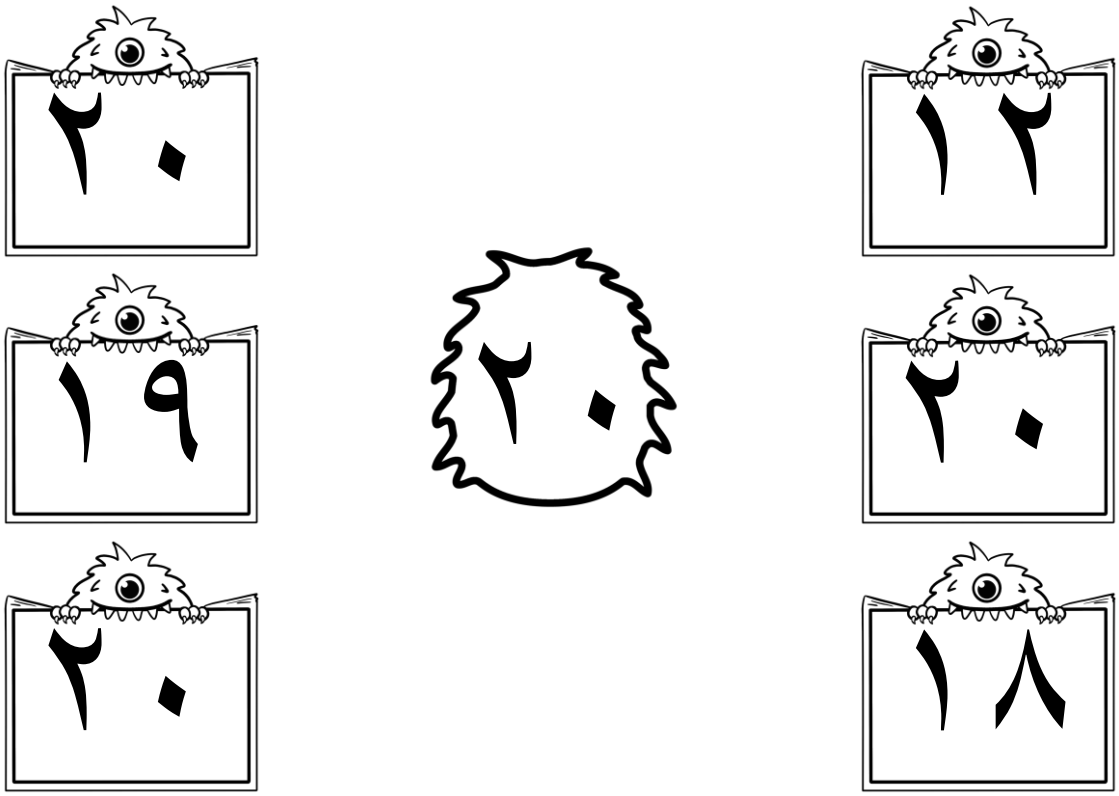

ابحث عن العدد (٢٠) وضع عليه دائرة

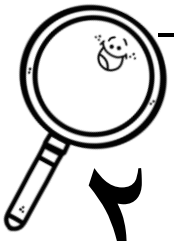

٢٠ ١٧ ٢٠

١٩ ٢٠

١٧ ٢٠ ١٢

وصل العدد (٢٠) بالمفهوم المناسب

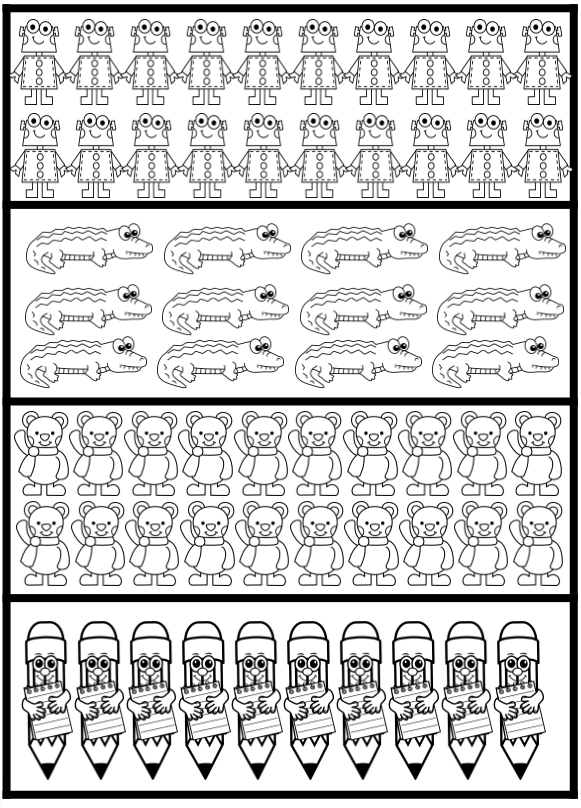

٢٠

ارسم دوائر كما في المثال

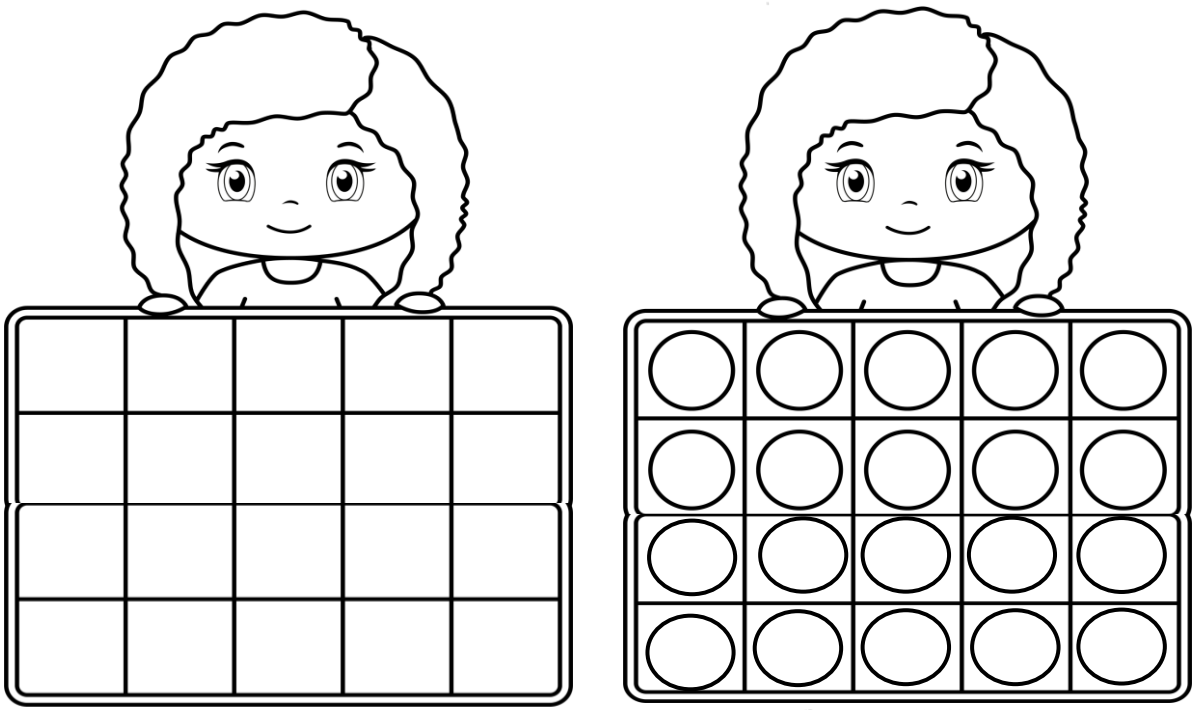